Физика
Обновление ФПУ

Все права защищены. Никакая часть презентации не может быть воспроизведена в какой бы то ни было форме и какими бы то ни было средствами, включая размещение в Интернете и в корпоративных сетях, а также запись в память ЭВМ, для частного или публичного использования, без письменного разрешения владельца авторских прав. © АО «Издательство «Просвещение», 2021 г.

Портфель ГК по физике для основной и старшей школы

Основная школа (7-9 классы)	Средняя школа (10-11 классы)	
	Базовый уровень	Углубленный уровень
Перышкин И.М., Иванов А.И. Гутник Е.М. и др.	"Классический курс" Мякишев Г.Я., Буховцев Б.Б., Сотский Н.Н (БУ)	
Перышкин А.В., Гутник Е.М.	Мякишев Г.Я., Петрова М.А. и др. (Б)	Мякишев Г.Я., Синяков А.З. (У)
"Классический курс" Громов С.В., Родина Н.А.	Касьянов В.А. (Б)	Касьянов В.А. (У)
"Сферы" Белага В.В., Ломаченков И.А. и др.	"Сферы" Белага В.В., Ломаченков И.А. и др. (Б)	
Генденштейн Л.Э. и др.	Генденштейн Л.Э. и др. (БУ)	
Пурышева Н.С., Важеевская Н.Е.	Пурышева Н.С., Важеевская Н.Е. и др. (БУ)	
"Архимед" Кабардин О.Ф.		Кабардин О.Ф., Орлов В.А. и др. / Под ред. Пинского А.А., Кабардина О.Ф. (У)
Грачев А.В., Погожев В.А. и др.	Грачев А.В., Погожев В.А. и др. (БУ)	

© АО «Издательство «Просвещение», 2021

УМК ПО ФИЗИКЕ ДЛЯ 7-9 КЛАССОВ. УЧЕБНИКИ В ФПУ

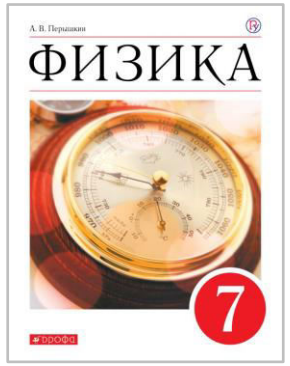

УМК Перышкина А.В., Гутник Е.М.

1.1.2.5.1.7.1-
1.1.2.5.1.7.3

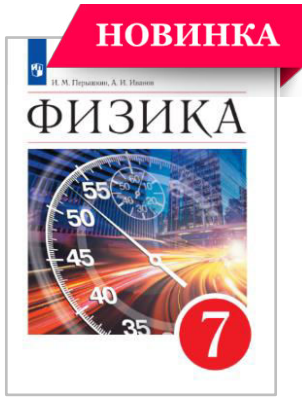

УМК Перышкина И.М., Иванова А.И.

1.1.2.5.1.10.1-
1.1.2.5.1.10.3

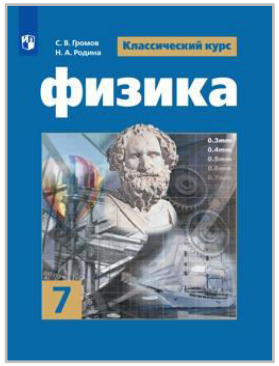

УМК «Классический курс» Громова С.В., Родиной Н.А.

1.1.2.5.1.4.1-
1.1.2.5.1.4.3

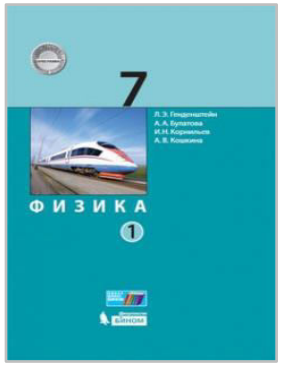

УМК Генденштейна Л.Э.

1.1.2.5.1.2.1-
1.1.2.5.1.2.3

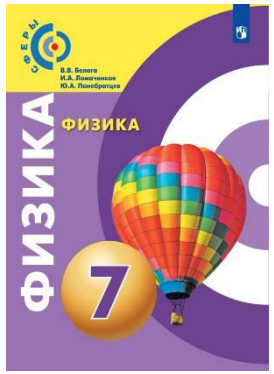

УМК «Сферы»

1.1.2.5.1.1.1-
1.1.2.5.1.1.3

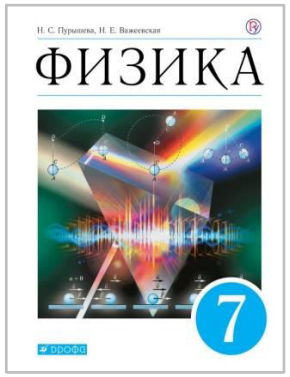

УМК Пурышевой Н.С., Важеевской Н.Е.

1.1.2.5.1.8.1-
1.1.2.5.1.8.3

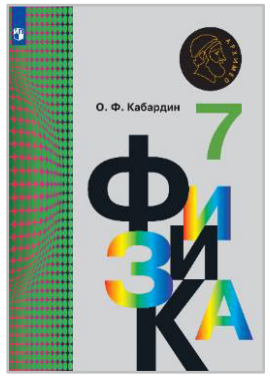

УМК Кабардина О.Ф.

1.1.2.5.1.6.1-
1.1.2.5.1.6.3

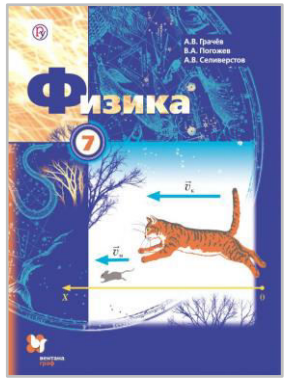

УМК Грачева А.В.

1.1.2.5.1.3.1-
1.1.2.5.1.3.3

https://fpu.edu.ru/

© АО «Издательство «Просвещение», 2021

Выбираем удобный путь достижения желаемого образовательного результата по физике в основной школе

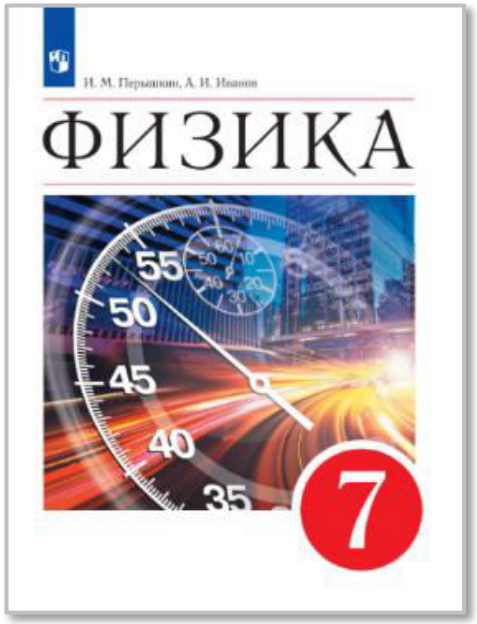

УМК Перышкина И.М., Иванов А.И. и др.

Традиционный курс по физике, учитывающий все современные требования

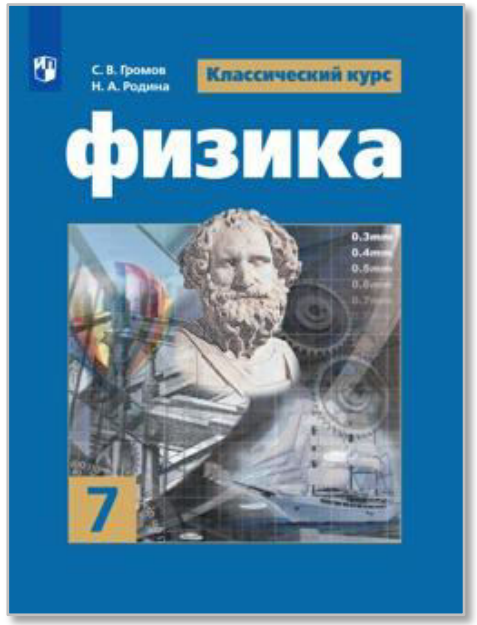

УМК Громова С.В., Родиной Н.А.

Современный классический курс по физике

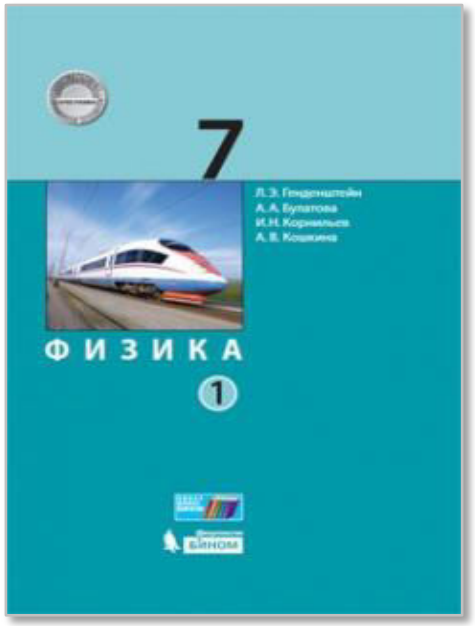

УМК Генденштейна Л.Э.

Современный курс по физике, ориентированный на самостоятельную экспериментальную деятельность учащихся

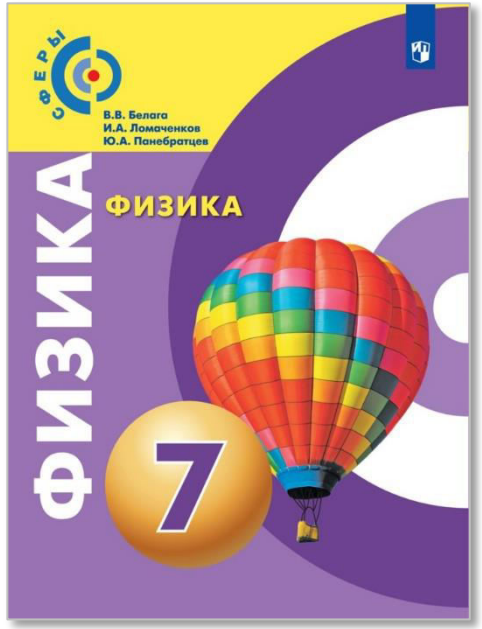

УМК «Сферы»

Современный практико-ориентированный курс по физике

© АО «Издательство «Просвещение», 2021

ПРОСВЕЩЕНИЕ

УМК И.М. Перышкина, А.И. Иванова, Е.М. Гутник и др.

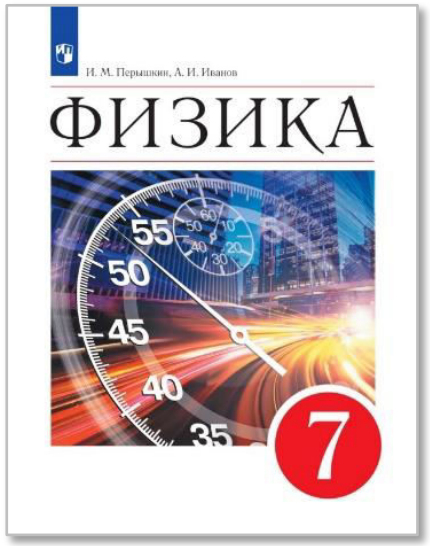

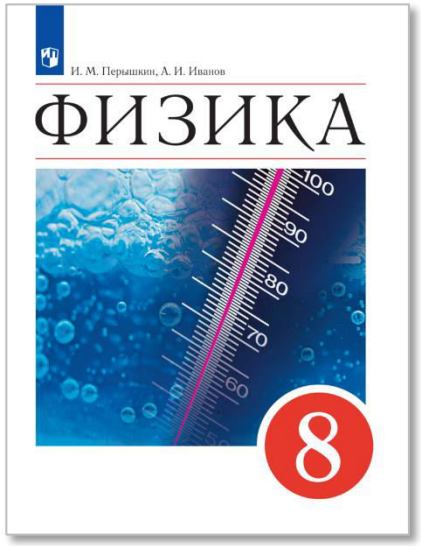

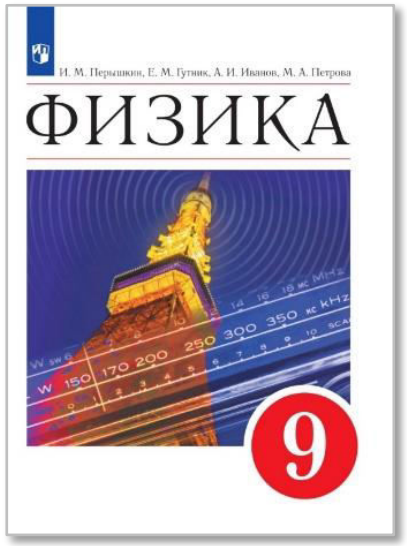

Содержание

- Линия УМК И.М. Перышкина, А.И. Иванова, Е.М. Гутник и др.
- Преемственность с УМК «Физика 7-9» А.В. Перышкина, Е.М. Гутник
- Система заданий соответствует новой модели ОГЭ: решение задач
- Система заданий соответствует новой модели ОГЭ: методологические умения
- Система заданий соответствует новой модели ОГЭ: качественные задачи
- Контекстные задания. Формирование функциональной грамотности
- Компоненты линии УМК

© АО «Издательство «Просвещение», 2021

Линия УМК И.М. Перышкина, А.И. Иванова, Е.М. Гутник, М.А. Петровой

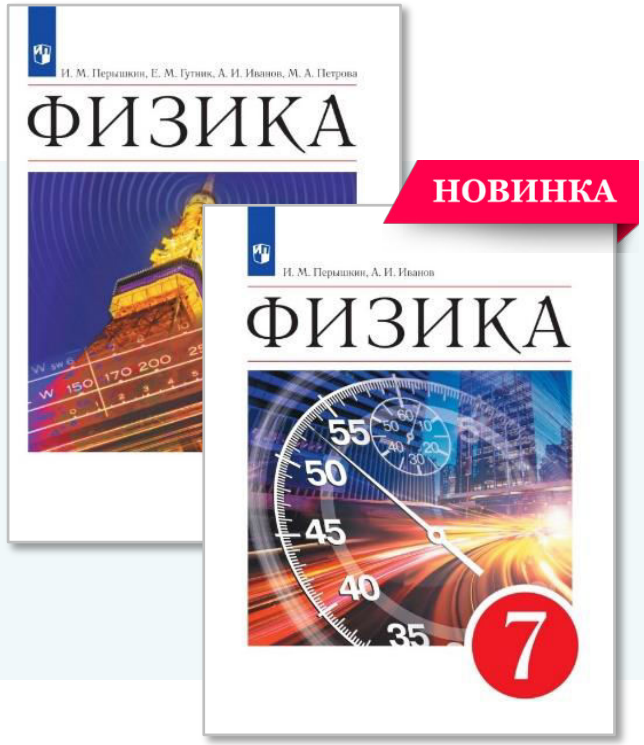

ТРАДИЦИОННЫЙ КУРС ПО ФИЗИКЕ, УЧИТЫВАЮЩИЙ ВСЕ СОВРЕМЕННЫЕ ТРЕБОВАНИЯ

- ✓ Преемственность с УМК А.В. Перышкина, Е.М. Гутник
- ✓ Система заданий соответствует новой модели ОГЭ
- ✓ Способствует формированию функциональной грамотности
- ✓ Учитывает отзывы и пожелания учителей, работающих по классическим учебникам физики много лет

№ ФПУ: 1.1.2.5.1.10.1
1.1.2.5.1.10.2
1.1.2.5.1.10.3

Состав УМК:

- Учебник, ЭФУ
- Рабочая программа, методические пособия (на сайте prosv.ru)
- Дидактические материалы (новинка 2021)
- Сборник вопросов и задач (новинка 2021)
- Рабочие тетради (новинка 2022)

Дополнительные материалы:

- Диагностические работы
- Сборник вопросов и задач
- Подготовка к ВПР
- Конструктор уроков (на сайте prosv.ru)

© АО «Издательство «Просвещение», 2021

Преемственность с УМК «Физика» для 7-9 классов А.В. Перышкина, Е.М. Гутник

Структура курса

ОГЛАВЛЕНИЕ

ВВЕДЕНИЕ ФИЗИКА И ЕЁ РОЛЬ В ПОЗНАНИИ ОКРУЖАЮЩЕГО МИРА

§ 1. Что изучает физика ... 3
§ 2. Некоторые физические термины ... 5
§ 3. Наблюдения и опыты ... 7
§ 4. Физические величины. Измерение физических величин ... 9
ЭТО ЛЮБОПЫТНО...
Старинные меры ... 14
§ 5. Точность и погрешность измерений ... 15
§ 6. Физика и её влияние на развитие техники ... 18
ИТОГИ ГЛАВЫ ... 23

ГЛАВА 1 ПЕРВОНАЧАЛЬНЫЕ СВЕДЕНИЯ О СТРОЕНИИ ВЕЩЕСТВА

§ 7. Строение вещества ... 24
§ 8. Молекулы ... 26
§ 9. Броуновское движение ... 29
§ 10. Диффузия в газах, жидкостях и твёрдых телах ... 31
§ 11. Взаимное притяжение и отталкивание молекул ... 33
§ 12. Агрегатные состояния вещества ... 38
§ 13. Различие в молекулярном строении твёрдых тел, жидкостей и газов ... 40
ИТОГИ ГЛАВЫ ... 42

ГЛАВА 2 ВЗАИМОДЕЙСТВИЕ ТЕЛ

§ 14. Механическое движение ... 44
§ 15. Равномерное и неравномерное движение ... 47
§ 16. Скорость. Единицы скорости ... 48
§ 17. Расчёт пути и времени движения ... 55
§ 18. Прямолинейное равноускоренное движение. Ускорение ... 59
§ 19. Инерция ... 63
§ 20. Взаимодействие тел ... 65
§ 21. Масса тела. Единицы массы ... 68
§ 22. Измерение массы тела на весах ... 71
ЭТО ЛЮБОПЫТНО...
Эталон килограмма ... 73
§ 23. Плотность вещества ... 74
ЭТО ЛЮБОПЫТНО...
Космические плотности ... 79

238

Структура методического аппарата

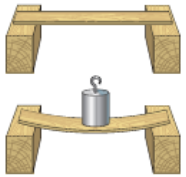

Рис. 71. Доска препятствует падению гири

ния, *ускорение свободного падения зависит от географической широты местности*.

Вам известно, что на неподвижные тела, помимо силы тяжести, действуют другие силы (другие тела) (рис. 71). Например, ведро с водой не падает на Землю, потому что его удерживают рукой. Чем больше воды в ведре, тем с большей силой рука должна действовать, чтобы удержать ведро. А действует ли ведро на руку? Конечно, ведь мы чувствуем его тяжесть, и на руке остаётся след от ручки ведра. Силы, действующие со стороны ведра и со стороны руки, численно равны, но если рука тянет ведро вверх, то ведро тянет руку вниз. Сила, с которой ведро с водой действует на руку, называется *весом*.

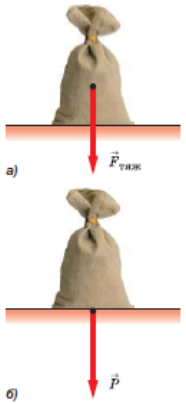

Рис. 72. Точки приложения: *а* — силы тяжести; *б* — веса тела

Вес тела — это сила, с которой тело действует на подвес или опору вследствие притяжения к Земле.

Так же как и другие силы, вес является векторной величиной. Обозначается вес буквой $\vec{P}$, измеряется в ньютонах (Н).

На горизонтальной опоре, неподвижной относительно поверхности Земли, вес тела численно равен силе тяжести. Это же справедливо, когда опора вместе с телом движется относительно Земли равномерно и прямолинейно.

$$P = F_{тяж} = gm.$$

Стоит отметить, что вес и сила тяжести являются разными по природе силами. Сила тяжести является гравитационной силой, а вес — сила упругости. Сила тяжести действует на тело, а вес — на опору или подвес (рис. 72).

Пример. Определите силу тяжести, которая действует на ученика массой 40 кг, и его вес.

93

УПРАЖНЕНИЕ 10

1. На столе в равномерно и прямолинейно движущемся поезде стоит легкоподвижный игрушечный автомобиль. При торможении поезда автомобиль без внешнего воздействия покатился вперёд, сохраняя свою скорость относительно земли.
Выполняется ли закон инерции: а) в системе отсчёта, связанной с землёй; б) в системе отсчёта, связанной с поездом, во время его прямолинейного и равномерного движения; во время торможения?
Можно ли в описанном случае считать инерциальной систему отсчёта, связанную с землёй; с поездом?
2. Определите, действие каких сил компенсируется в следующих примерах: на столе лежит книга; на землю равномерно падает берёзовый лист; на крючке безмена висит пакет с яблоками.

§ 11 ВТОРОЙ ЗАКОН НЬЮТОНА

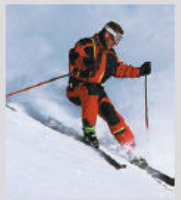

Лыжник движется с ускорением, так как $F \neq 0$

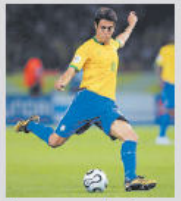

Чем сильнее футболист ударит по мячу, тем дальше полетит мяч

Из курса физики 7 класса вам известно, что причиной изменения скорости тела, а значит, и *причиной возникновения ускорения является действие на это тело других тел с некоторой силой*.

Когда на тело действует сразу несколько сил, то оно движется с ускорением, если равнодействующая F этих сил не равна нулю. Напомним, что равнодействующей нескольких сил, одновременно приложенных к телу, называется сила, производящая на тело такое же действие, как все эти силы вместе.

Поскольку ускорение возникает в результате действия силы, то естественно предположить, что существует количественная взаимосвязь между этими величинами.

Жизненный опыт убеждает нас в том, что чем больше будет равнодействующая приложенных к телу сил, тем большее ускорение получит при этом тело. Например, чем сильнее футболист бьёт ногой по лежащему на поле мячу, тем большее ускорение приобретает при этом мяч и тем бóльшую скорость он успевает набрать за те доли секунды, пока взаимодействует с ногой футболиста (о приобретённой мя-

45

© АО «Издательство «Просвещение», 2021

Преемственность с УМК «Физика» для 7-9 классов А.В. Перышкина, Е.М. Гутник

Учебник новый, но знакомый

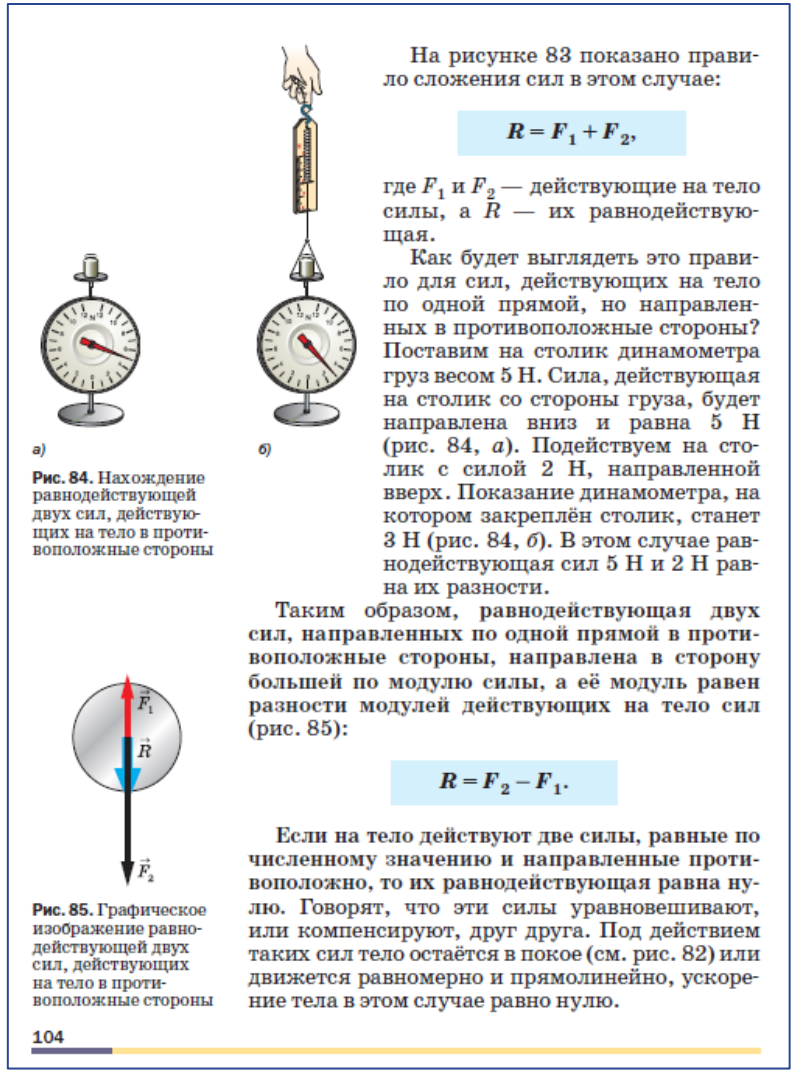

На рисунке 83 показано правило сложения сил в этом случае:

$$R = F_1 + F_2,$$

где F_1 и F_2 — действующие на тело силы, а R — их равнодействующая.

Как будет выглядеть это правило для сил, действующих на тело по одной прямой, но направленных в противоположные стороны? Поставим на столик динамометра груз весом 5 Н. Сила, действующая на столик со стороны груза, будет направлена вниз и равна 5 Н (рис. 84, *а*). Подействуем на столик с силой 2 Н, направленной вверх. Показание динамометра, на котором закреплён столик, станет 3 Н (рис. 84, *б*). В этом случае равнодействующая сил 5 Н и 2 Н равна их разности.

Таким образом, равнодействующая двух сил, направленных по одной прямой в противоположные стороны, направлена в сторону большей по модулю силы, а её модуль равен разности модулей действующих на тело сил (рис. 85):

$$R = F_2 - F_1.$$

Если на тело действуют две силы, равные по численному значению и направленные противоположно, то их равнодействующая равна нулю. Говорят, что эти силы уравновешивают, или компенсируют, друг друга. Под действием таких сил тело остаётся в покое (см. рис. 82) или движется равномерно и прямолинейно, ускорение тела в этом случае равно нулю.

а) б)

Рис. 84. Нахождение равнодействующей двух сил, действующих на тело в противоположные стороны

Рис. 85. Графическое изображение равнодействующей двух сил, действующих на тело в противоположные стороны

104

Глава 2 ЭЛЕКТРИЧЕСКИЕ ЯВЛЕНИЯ

§ 25 ЭЛЕКТРИЗАЦИЯ ТЕЛ ПРИ СОПРИКОСНОВЕНИИ. ВЗАИМОДЕЙСТВИЕ ЗАРЯЖЕННЫХ ТЕЛ

Электризация волос

Вы не раз встречались с электрическими явлениями в повседневной жизни. Вспомните, как проскакивают искры, когда вы снимаете шерстяной свитер в тёмной комнате. При этом слышно характерное потрескивание. При расчёсывании волос пластмассовой расчёской можно видеть, как волосы прилипают к ней.

Аналогичные явления наблюдали ещё древние греки. Они обнаружили, что если потереть янтарь о шерсть, то к нему начинают прилипать мелкие предметы. Слово «янтарь» по-гречески «электрон». Поэтому явление, возникающее при трении двух разнородных твёрдых тел, было названо *электризацией*. Слово «электрон» стало родоначальником целой серии терминов: электрон, электричество, электрический заряд, электрический ток и т. п.

Для того чтобы выяснить суть явления электризации, проделаем несколько опытов. Возьмём стеклянную палочку. Потрём её листом бумаги и поднесём к мелким кусочкам бумаги. Мы увидим, что палочка будет притягивать к себе мелкие бумажки (рис. 46, *а*). Аналогичный опыт вы можете проделать с пластмассовой линейкой, ручкой.

При трении *электризуются оба тела*. В этом легко убедиться на опыте, если потереть о шерсть эбонитовую палочку. Наэлектризуется не только сама палочка, но и кусочек шерсти, который тоже будет притягивать маленькие кусочки бумаги (рис. 46, *б*).

а) б)

Рис. 46. Электризация трением

93

дий) тоже самопроизвольно испускают радиоактивные лучи. Способность атомов некоторых химических элементов к самопроизвольному излучению стали называть ***радиоактивностью*** (от лат. radio — излучаю и activus — действенный).

В 1899 г. в результате опыта, проведённого под руководством английского физика ***Эрнеста Резерфорда***, было обнаружено, что радиоактивное излучение радия неоднородно, т. е. имеет сложный состав. Рассмотрим, как проводился этот опыт.

ЭРНЕСТ РЕЗЕРФОРД

(1871—1935)

Английский физик. Обнаружил сложный состав радиоактивного излучения радия, предложил ядерную модель строения атома. Открыл протон

На рисунке 180, *а* изображён толстостенный свинцовый сосуд с крупицей радия на дне. Пучок радиоактивного излучения радия выходит сквозь узкое отверстие и попадает на фотопластинку (излучение радия происходит во все стороны, но сквозь толстый слой свинца оно пройти не может). После проявления фотопластинки на ней обнаруживалось одно тёмное пятно — как раз в том месте, куда попадал пучок.

Потом опыт изменяли (рис. 180, *б*): создавали сильное магнитное поле, действовавшее на пучок. В этом случае на проявленной пластинке возникало три пятна: одно, центральное, было на том же месте, что и раньше, а два других — по разные стороны от центрального. Если два потока отклонились в магнитном поле от прежнего направления, значит, они представляют собой потоки заряженных частиц. Отклонение в разные стороны свидетельствовало о разных знаках электрических зарядов частиц. В одном потоке присутствовали только положительно заряженные частицы, в другом — отрицательно заряженные. А центральный поток представлял собой излучение, не имеющее электрического заряда.

Положительно заряженные частицы назвали ***альфа-частицами***, отрицательно заряженные — ***бета-частицами***, а нейтраль-

а) б)

Рис. 180. Схема опыта Резерфорда по определению состава радиоактивного излучения

245

© АО «Издательство «Просвещение», 2021

Система заданий соответствует новой модели ОГЭ: методологические умения

Абсолютная погрешность при прямом измерении равна сумме погрешности отсчёта и инструментальной погрешности. Так, погрешность прямого измерения длины бруска демонстрационной линейкой равна $\Delta l = 0{,}5$ см $+ 0{,}5$ см $= 1$ см.

Можно ли повысить точность измерения? Измерим длину бруска линейкой с ценой деления 1 мм (рис. 14, *б*). Получим значение 52 мм. При этом погрешность измерения $\Delta l = 0{,}5$ мм $+ 0{,}5$ мм $= 1$ мм.

Запишем с учётом погрешности результаты измерений, выполненных обеими линейками:

$$l_1 = 5 \text{ см} \pm 1 \text{ см} = (5 \pm 1) \text{ см};$$

$$l_2 = 52 \text{ мм} \pm 1 \text{ мм} = (52 \pm 1) \text{ мм} = (5{,}2 \pm 0{,}1) \text{ см}.$$

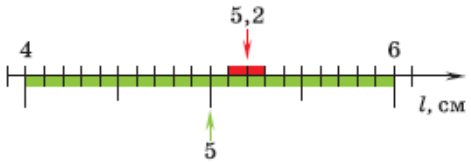

Рис. 16. Интервалы возможных значений длины бруска

Согласно первому измерению, длина бруска лежит в пределах от 4 до 6 см, а второму — от 5,1 до 5,3 см (рис. 16). Очевидно, во втором случае точность измерения больше. *Чем меньше цена деления шкалы прибора, тем точнее произведено измерение.*

В процессе изучения физики вам предстоит

- Измерение физических величин

№ 8 ИССЛЕДОВАНИЕ ЗАВИСИМОСТИ СИЛЫ ТРЕНИЯ СКОЛЬЖЕНИЯ ОТ ПЛОЩАДИ СОПРИКОСНОВЕНИЯ ТЕЛ И ПРИЖИМАЮЩЕЙ СИЛЫ

№ опыта	Сила трения $F_{тр} \pm \Delta F$, Н		Вес тела $P \pm \Delta P$, Н
	Бóльшая грань	Меньшая грань	

- Учёт погрешностей в лабораторных работах

ЗАДАНИЕ

1. Докажите на опыте, что сила трения зависит от прижимающей силы. (Используйте изготовленный вами динамометр.)
2. Придумайте способы уменьшения силы трения при движении книги по столу. Как увеличить силу трения?
3. Докажите на опыте, что сила трения зависит от материала соприкасающихся поверхностей.

- Самостоятельное планирование опытов

© АО «Издательство «Просвещение», 2021

Система заданий соответствует новой модели ОГЭ: решение задач

Пример. Кусок льда объёмом 1 м³ плавает на поверхности воды. Определите объём подводной части льдины.

Запишем условие задачи и решим её.

Дано:
$V = 1\ м^3$
$\rho_л = 900\ \frac{кг}{м^3}$
$\rho_в = 1000\ \frac{кг}{м^3}$

$V_{п.ч}$ — ?

Решение:
На льдину действуют сила тяжести $F_{тяж} = \rho_л V g$ и архимедова сила $F_А = \rho_в V_{п.ч} g$. Поскольку льдина плавает, то $F_{тяж} = F_А$.
Тогда
$\rho_л V g = \rho_в V_{п.ч} g$,

$$V_{п.ч} = \frac{\rho_л}{\rho_в} V;$$

$$V_{п.ч} = \frac{900\ \frac{кг}{м^3}}{1000\ \frac{кг}{м^3}} \cdot 1\ м^3 = 0{,}9\ м^3.$$

Ответ: $V_{п.ч} = 0{,}9\ м^3$.

УПРАЖНЕНИЕ 4

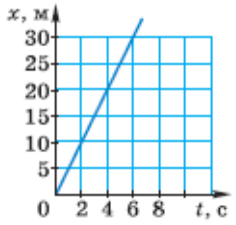

Рис. 10

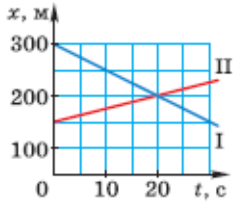

Рис. 11

1. Тело движется вдоль оси X. Определите по графику движения (рис. 10) путь, пройденный телом за 5 с, и скорость движения тела. Запишите уравнение движения тела.
2. Охарактеризуйте движение тел, графики движения которых показаны на рисунке 11. По графикам определите начальные координаты тел, направление движения тел, проекции скоростей. Что обозначает точка пересечения графиков и что по ней можно узнать? Напишите уравнения движения для каждого тела.
3. Может ли график зависимости модуля вектора скорости от времени располагаться под осью Ot (т. е. в области отрицательных значений оси скорости)?
4. Постройте графики зависимости проекций векторов скорости от времени для трёх автомобилей, движущихся прямолинейно и равномерно, если два из них едут в одном направлении, а третий — навстречу им. Скорость первого автомобиля равна 60 км/ч, второго — 80 км/ч, а третьего — 90 км/ч.
5. Координата тела, движущегося прямолинейно и равномерно, изменяется по закону $x = 6 + 3t$ (м). Постройте графики зависимости от времени координаты и пути. Сравните полученные графики.

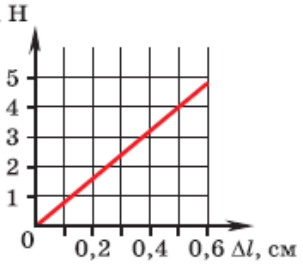

216

82. По графику зависимости силы упругости, действующей на пружину, от её удлинения (рис. 216) определите жёсткость пружины.
83. Всегда ли выполняется закон Гука? Когда этот закон не выполняется?
84. Почему мел оставляет след на классной доске?
85. Почему трудно удержать в руке рыбу?
86. Всегда ли трение скольжения больше трения качения? Приведите примеры.
87. На тело действуют две силы 12 и 16 Н, направленные по одной прямой вправо. Чему равна равнодействующая этих сил и куда она направлена?
88. На тело действуют две силы 8 и 5 Н, направленные по одной прямой в противоположные стороны. Чему равна равнодействующая этих сил и в сторону какой силы — большей или меньшей — она направлена?

- Примеры решения задач
- Упражнения в конце параграфов
- Задачник в конце учебника

© АО «Издательство «Просвещение», 2021

Система заданий соответствует новой модели ОГЭ: качественные задачи

- Вопросы для обсуждения

1. Почему плавает тяжёлое судно со стальным корпусом, а гвоздь, упавший в воду, тонет?
2. На груди и на спине водолаза размещают специальные утяжелители, точно такие же имеются на башмаках. Зачем это делают?
3. Будет ли плавать в ртути стеклянная бутылка, заполненная ртутью?

Почему нельзя наблюдать броуновское движение чаинок в стакане чая?

- Контекстные задания

Как, используя результаты опыта Торричелли, оценить массу земной атмосферы?

Как измерить массу тела в условиях невесомости?

© АО «Издательство «Просвещение», 2021

Контекстные задания. Формирование функциональной грамотности
Система заданий соответствует PISA

ОБСУДИМ?

Иван и Лена рассуждали о влиянии атмосферного давления на человека. Они решили разобраться в том, почему во время посадки

171

и взлёта самолёта человек испытывает боль в ушах. Ребята прочитали в медицинской энциклопедии, что внутри уха есть барабанная перепонка и полость, находящаяся за ней, соединяется с носом слуховой трубой.

Исследуя интересующий ребят вопрос, Иван утверждал, что боль и заложенность в ушах увеличиваются в самолёте из-за насморка. Лена же считала, что нос человека не имеет отношения к боли в ушах. В качестве аргумента Лена привела в пример себя. Лена занимается синхронным плаванием, и нос перед началом тренировки она зажимает специальной прищепкой. Проанализируйте рассуждения ребят и разберитесь в том, одинаковые ли ситуации они рассматривают. Какое отношение к боли в ушах имеет атмосферное давление?

PISA

ОБСУДИМ?

Итак, как вы теперь знаете, изучение любого явления начинается с наблюдения. Вы почти ежедневно наблюдаете, как горячий чай, оставленный в чашке на столе, через какое-то время остывает. Выдвиньте гипотезы, объясняющие, от чего может зависеть время остывания чая до комнатной температуры. Придумайте и спланируйте опыты, которые позволят подтвердить или опровергнуть каждую вашу гипотезу.

© АО «Издательство «Просвещение», 2021

Хотите узнать больше о новом учебнике?

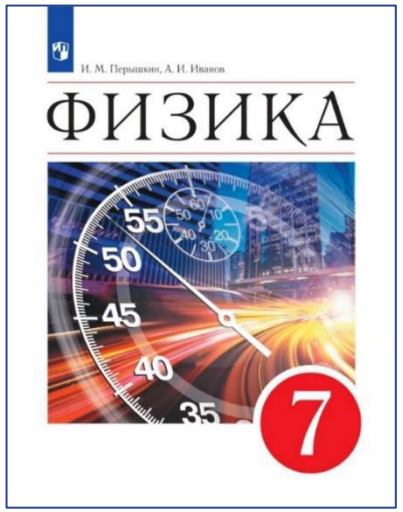

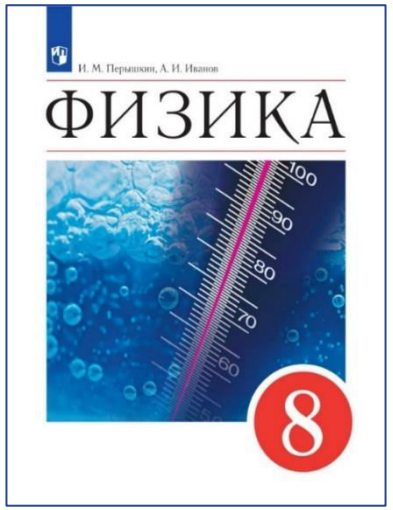

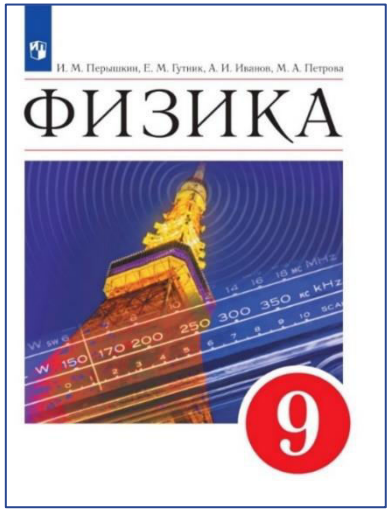

Полистать учебник: 7 класс 8 класс 9 класс

Посмотреть вебинар: 7 класс 8 класс 9 класс

© АО «Издательство «Просвещение», 2021

ПРОСВЕЩЕНИЕ

Компоненты линии УМК И.М. ПЕРЫШКИНА, А.И. ИВАНОВА, Е.М. ГУТНИК, М.А. ПЕТРОВОЙ

	7 класс	8 класс	9 класс
Учебник / ЭФУ*	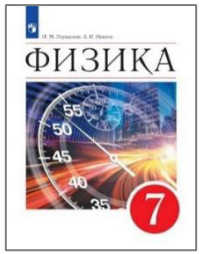	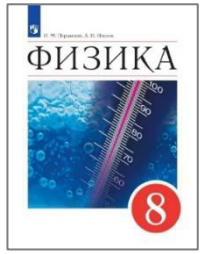	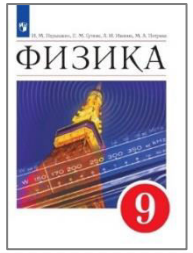
Рабочая программа Методические рекомендации **НОВИНКА I квартал 2021**	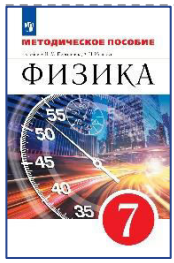	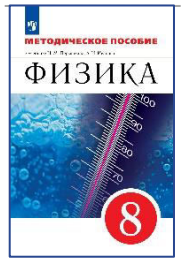	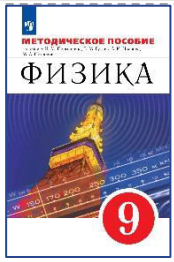
Дидактические материалы **НОВИНКА 2021**	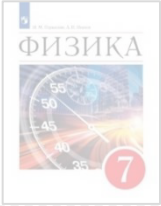	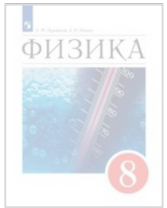	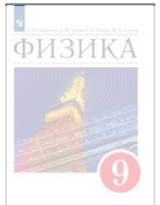
Задачник **НОВИНКА 2021**	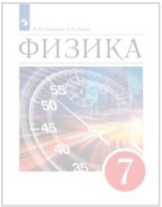	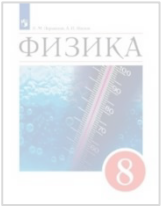	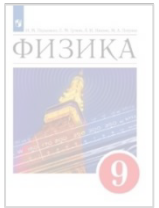
Рабочая тетрадь **НОВИНКА 2022**	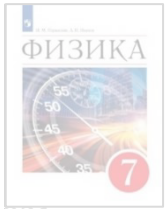	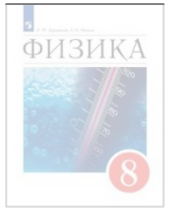	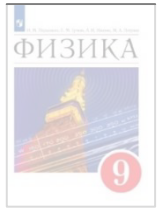

* в электронной форме на сайте shop.prosv.ru

в электронной форме на сайте rosuchebnik.ru

© АО «Издательство «Просвещение», 2021

Компоненты линии УМК И.М. ПЕРЫШКИНА, А.И. ИВАНОВА, Е.М. ГУТНИК, М.А. ПЕТРОВОЙ

В качестве дополнительной поддержки новой линии могут быть использованы следующие пособия из линии УМК А.В. Перышкина, Е.М. Гутник

	7 класс	8 класс	9 класс
Диагностические работы	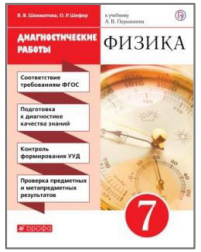	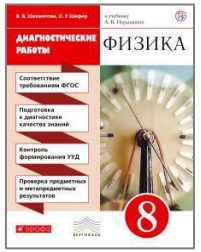	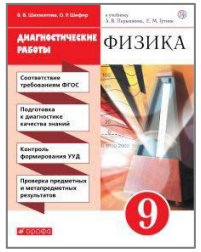
Подготовка к всероссийским проверочным работам	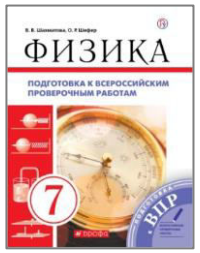	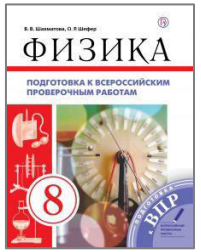	
Сборник вопросов и задач	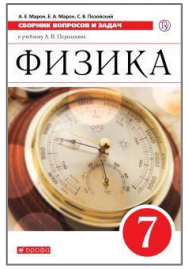	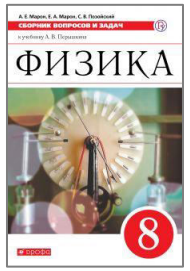	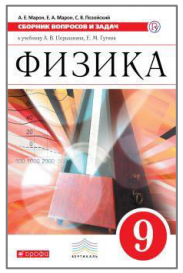

© АО «Издательство «Просвещение», 2021

ПРОСВЕЩЕНИЕ

УМК «Классический курс» С.В. Громова, Н.А. Родиной

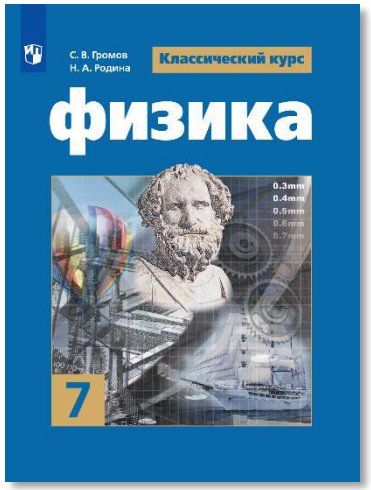

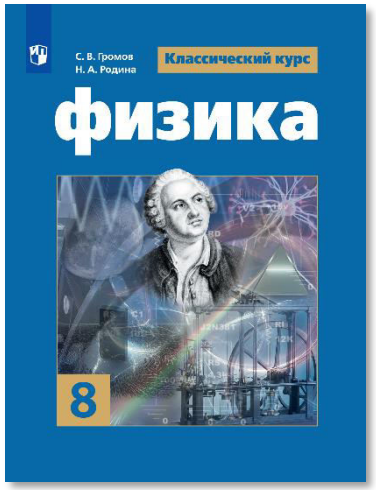

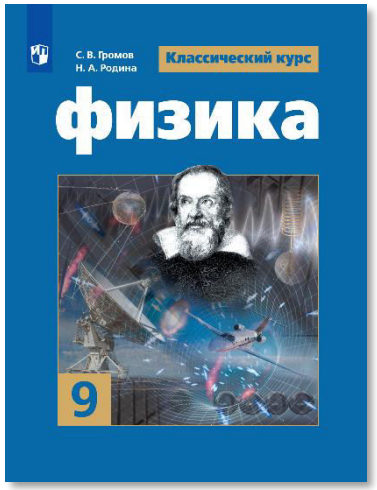

Содержание

- Линия УМК «Классический курс» С.В. Громова и Н.А. Родиной
- Содержание классического курса
- Система заданий, помогающих формировать навыки XXI века
- Использование современных научных тенденций при изложении материала
- Компоненты линии УМК

© АО «Издательство «Просвещение», 2021

Линия УМК «Классический курс» С.В. Громова, Н.А. Родиной

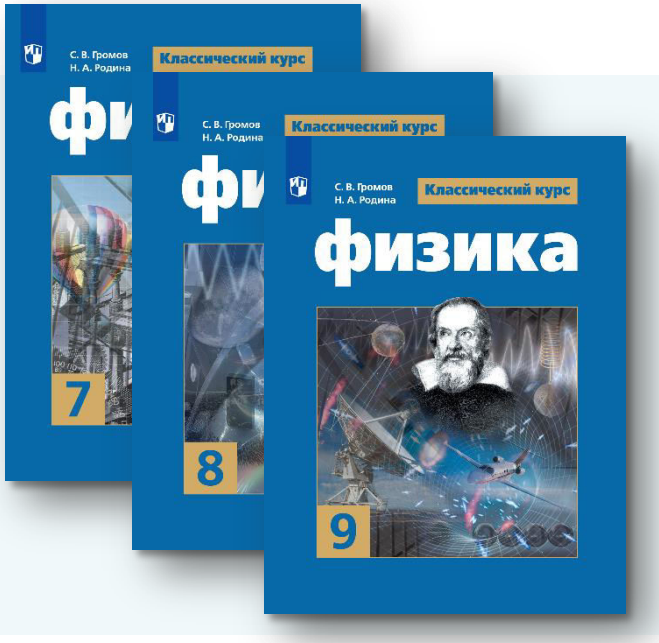

СОВРЕМЕННЫЙ КЛАССИЧЕСКИЙ КУРС ПО ФИЗИКЕ

- ✓ Содержит систему заданий, помогающих формировать навыки XXI века
- ✓ Дидактика соответствует новой модели ОГЭ
- ✓ Соблюдается преемственность между разделами физики
- ✓ Использование современных научных тенденций при изложении материала
- ✓ Преемственность с классическими линиями в средней школе: Б.Б. Буховцева, Г.Я. Мякишева/ Г.Я. Мякишева, М.А. Петровой

№ ФПУ: 1.1.2.5.1.4.1
1.1.2.5.1.4.2
1.1.2.5.1.4.3

Состав УМК:

- Учебник, ЭФУ
- Рабочие программы (на сайте prosv.ru)
- Технологические карты (II квартал 2021)
- Дидактические материалы
- Контрольные и самостоятельные работы(II квартал 2021)

© АО «Издательство «Просвещение», 2021

ПРОСВЕЩЕНИЕ

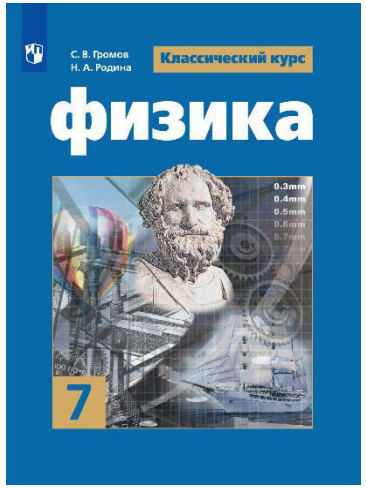

СОДЕРЖАНИЕ:

• «Механика»

Глава 1. Введение
§ 1. Что изучает физика ... 5
§ 2. Некоторые физические термины ... 8
§ 3. Наблюдения и опыты ... 10
§ 4. Физические величины и их измерение ... 12
Повторим пройденное ... 16

Глава 2. Строение вещества
§ 5. Строение вещества ... 17
§ 6. Молекулы и атомы ... 20
§ 7. Броуновское движение. Диффузия ... 23
§ 8. Взаимодействие молекул ... 27
§ 9. Смачивание и капиллярность ... 29
§ 10. Агрегатные состояния вещества ... 33
§ 11. Строение твёрдых тел, жидкостей и газов ... 36
Повторим пройденное ... 39

Глава 3. Движение и взаимодействие тел
§ 12. Механическое движение ... 40
§ 13. Скорость ... 44
§ 14. Средняя скорость ... 50
§ 15. Ускорение ... 52
§ 16. Инерция ... 55
§ 17. Взаимодействие тел. Масса ... 61
§ 18. Плотность вещества ... 65
§ 19. Расчёт массы и объёма тела ... 68
§ 20. Сила ... 71
§ 21. Сила тяжести ... 74
§ 22. Равнодействующая сила ... 78
§ 23. Сила упругости. Закон Гука ... 81
§ 24. Динамометр. Вес тела ... 85
§ 25. Сила трения ... 90
§ 26. Трение в природе и технике ... 94
Повторим пройденное ... 97

Глава 4. Работа, мощность, энергия
§ 27. Механическая работа ... 99
§ 28. Мощность ... 103
§ 29. Энергия ... 105
§ 30. Закон сохранения энергии ... 110
§ 31. Использование энергии движущейся воды и ветра ... 113
§ 32. Рычаг ... 116
§ 33. Момент силы. Правило моментов ... 120
§ 34. Блок ... 123
§ 35. Другие механизмы ... 126
§ 36. Коэффициент полезного действия ... 130
Повторим пройденное ... 135

Глава 5. Давление твёрдых тел, жидкостей и газов
§ 37. Давление ... 136
§ 38. Давление в природе и технике ... 139
§ 39. Давление газа ... 142
§ 40. Применение сжатого воздуха ... 146
§ 41. Закон Паскаля ... 149
§ 42. Гидростатическое давление ... 151
§ 43. Давление на дне морей и океанов. Исследование морских глубин ... 154
§ 44. Сообщающиеся сосуды ... 157
§ 45. Атмосфера и атмосферное давление ... 161
§ 46. Измерение атмосферного давления. Опыт Торричелли ... 165
§ 47. Барометр-анероид ... 170
§ 48. Манометры ... 172
§ 49. Водопровод. Поршневой жидкостный насос ... 174
§ 50. Гидравлический пресс ... 176
§ 51. Действие жидкости и газа на погруженное в них тело 179
§ 52. Закон Архимеда ... 183
§ 53. Плавание тел ... 187
§ 54. Плавание животных и человека ... 190
§ 55. Плавание судов ... 193
§ 56. Воздухоплавание ... 197
Повторим пройденное ... 201

Задачи и упражнения ... 202
Лабораторные работы ... 213

Приложение ... 221
Ответы ... 222

• «Гидростатика»

© АО «Издательство «Просвещение», 2021

ПРОСВЕЩЕНИЕ

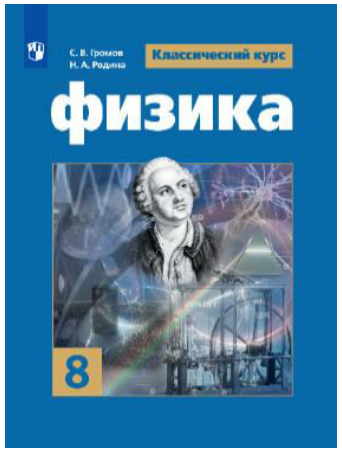

СОДЕРЖАНИЕ:

- «Термодинамика»

Глава 1. Внутренняя энергия
§ 1. Температура 5
§ 2. Внутренняя энергия 10
§ 3. Способы изменения внутренней энергии 14
§ 4. Виды теплопередачи 19
§ 5. Примеры теплопередачи в природе и технике 26
§ 6. Расчёт изменения внутренней энергии 29
§ 7. Удельная теплоёмкость 32
§ 8. Расчёт количества теплоты, необходимого для нагревания тела и выделяемого им при охлаждении 34
§ 9. Закон сохранения внутренней энергии и уравнение теплового баланса 38
Повторим пройденное 41

Глава 2. Изменение агрегатных состояний вещества
§ 10. Агрегатные состояния вещества 42
§ 11. Плавление и отвердевание кристаллических тел 46
§ 12. Количество теплоты, необходимое для плавления тела и выделяющееся при его кристаллизации. Переход аморфных тел из твёрдого состояния в жидкое 50
§ 13. Испарение и конденсация. Насыщенный пар 53
§ 14. Кипение 57
§ 15. Количество теплоты, необходимое для парообразования и выделяющееся при конденсации 61
§ 16. Влажность воздуха 64
§ 17. Количество теплоты, выделяющееся при сгорании топлива 68
§ 18. Тепловые двигатели 70
§ 19. Изобретение автомобиля и паровоза 73
§ 20. Двигатель внутреннего сгорания 76
§ 21. Паровая турбина 81
§ 22. Реактивный двигатель. Холодильные машины 84
§ 23. Тепловые машины и экология 88
Повторим пройденное 91

Глава 3. Электрические явления
§ 24. Электризация тел и электрический заряд 92
§ 25. Электроскоп. Делимость электрического заряда 98
§ 26. Строение атома 104
§ 27. Объяснение электризации. Закон сохранения заряда 108
§ 28. Электрическое поле 113
§ 29. Электрические явления в природе и технике 117
§ 30. Электрический ток. Источники электрического тока 122
§ 31. Гальванические элементы. Аккумуляторы 126
§ 32. Электрический ток в различных средах 131
§ 33. Действия электрического тока 135
§ 34. Электрическая цепь. Направление электрического тока 138
§ 35. Сила тока 142
§ 36. Электрическое напряжение 146
§ 37. Электрическое сопротивление 150
§ 38. Резисторы 155
§ 39. Закон Ома 157
§ 40. Действие электрического тока на человека 162
§ 41. Последовательное соединение проводников 165
§ 42. Параллельное соединение проводников 170
§ 43. Работа и мощность тока 175
§ 44. Тепловое действие тока 180
§ 45. Лампа накаливания 183
Повторим пройденное 188

Глава 4. Магнитные явления
§ 46. Постоянные магниты 190
§ 47. Магнитное поле тока 195
§ 48. Электромагниты 198
§ 49. Телеграфная связь 204
§ 50. Действие магнитного поля на движущийся заряд 206
§ 51. Действие магнитного поля на проводник с током 209
§ 52. Действие магнитного поля на рамку с током 212
Повторим пройденное 215

Глава 5. Оптические явления
§ 53. Свет 216
§ 54. Распространение света в однородной среде 220
§ 55. Отражение света 224
§ 56. Построение изображений в плоском зеркале 227
§ 57. Преломление света 232
§ 58. Линзы 238
§ 59. Построение изображений, даваемых линзой 242
§ 60. Фотоаппарат 246
§ 61. Глаз и зрение 250
§ 62. Близорукость и дальнозоркость. Очки 258
§ 63. Другие оптические приборы 261
Повторим пройденное 265

Задачи и упражнения 266
Лабораторные работы 286

© АО «Издательство «Просвещение», 2021

ПРОСВЕЩЕНИЕ

СОДЕРЖАНИЕ:

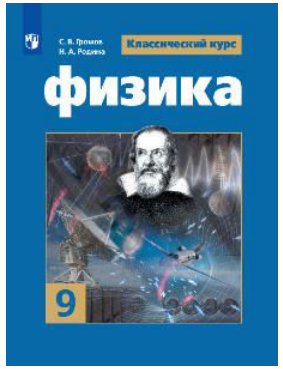

Глава 1. Кинематика
§ 1. Наука о движении тел
§ 2. Перемещение
§ 3. Графическое представление равномерного прямолинейного движения
§ 4. Скорость при неравномерном движении
§ 5. Ускорение
§ 6. Скорость при равноускоренном движении
§ 7. Перемещение при равноускоренном движении
§ 8. Равномерное движение по окружности
§ 9. Период и частота обращения
Повторим пройденное

Глава 2. Динамика
§ 10. Первый закон Ньютона
§ 11. Второй закон Ньютона
§ 12. Третий закон Ньютона
§ 13. Силы в механике
§ 14. Импульс силы. Импульс тела
§ 15. Закон сохранения импульса
§ 16. Реактивное движение
§ 17. Развитие ракетной техники
Повторим пройденное

Глава 3. Гравитационные явления
§ 18. Гравитационное взаимодействие и гравитационное поле
§ 19. Закон всемирного тяготения
§ 20. Гравитационная постоянная
§ 21. Сила тяжести
§ 22. Свободное падение
§ 23. Движение тела, брошенного вертикально вверх
§ 24. Движение тела, брошенного горизонтально
§ 25. Движение тела, брошенного под углом к горизонту
§ 26. Движение искусственных спутников
§ 27. Перегрузки и невесомость
§ 28. Сила тяжести на других планетах
Повторим пройденное

Глава 4. Колебания и волны
§ 29. Механические колебания
§ 30. Характеристики колебательного движения
§ 31. Превращения энергии при колебаниях
§ 32. Виды колебаний
§ 33. Резонанс
§ 34. Механические волны
§ 35. Скорость и длина волны
§ 36. Сейсмические волны
§ 37. Звуковые волны
§ 38. Звук в различных средах
§ 39. Громкость и высота звука
§ 40. Отражение звука. Эхо
§ 41. Резонанс в акустике
§ 42. Инфразвук и ультразвук
Повторим пройденное

Глава 5. Электромагнитные явления
§ 43. Индукция магнитного поля
§ 44. Однородное магнитное поле. Магнитный поток
§ 45. Явление электромагнитной индукции
§ 46. Производство и передача электрической энергии
§ 47. Электромагнитное поле
§ 48. Электромагнитные колебания
§ 49. Электромагнитные волны
§ 50. Практическое применение электромагнетизма
Повторим пройденное

Глава 6. Электромагнитная природа света
§ 51. Скорость света. Методы определения скорости света
§ 52. Дисперсия света
§ 53. Интерференция волн
§ 54. Интерференция и волновые свойства света
§ 55. Дифракция волн. Дифракция света
§ 56. Поперечность световых волн. Электромагнитная природа света
Повторим пройденное

Глава 7. Квантовые явления
§ 57. Опыты с катодными лучами. Открытие электрона
§ 58. Излучение и спектры. Квантовая гипотеза Планка
§ 59. Атом Бора
§ 60. Радиоактивность
§ 61. Состав атомного ядра
§ 62. Ядерные силы и ядерные реакции
§ 63. Деление и синтез ядер
§ 64. Атомная энергетика
§ 65. Дозиметрия
Повторим пройденное

Глава 8. Строение и эволюция Вселенной
§ 66. Строение Солнечной системы
§ 67. Структура Вселенной
§ 68. Физическая природа Солнца и звёзд
§ 69. Спектр электромагнитного излучения
§ 70. Рождение и эволюция Вселенной
Повторим пройденное

Задачи и упражнения
Лабораторные работы
Ответы

© АО «Издательство «Просвещение», 2021

Отражение «навыков XXI века» в линии УМК «Классический курс»

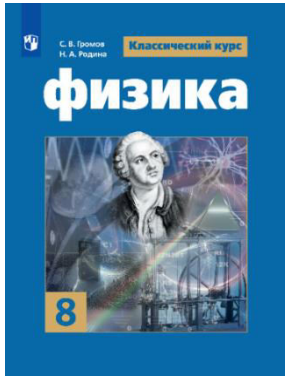

70. Какую массу природного газа необходимо сжечь, чтобы выделившегося количества теплоты хватило на нагревание котла с водой (см. задачу § 8)? Тепловыми потерями пренебречь.

- Примеры заданий на формирование критического мышления

9. Подумайте над дополнительным вопросом: что даёт вам возможность наблюдать падающий и отражённый световые лучи на листе белой бумаги?

- Примеры заданий на формирование креативного мышления

1. «Я говорю человеку: поверь в себя! Ты всё можешь! Ты можешь познать все тайны вечности, стать хозяином всех богатств природы. У тебя крылья за спиной. Взмахни ими! Ну, взмахни, и ты будешь счастлив, могуществен и свободен» (К. Э. Циолковский). Как вы думаете, зависят ли счастье и свобода человека от его веры в себя, от уверенности в своих силах? Чувствовали ли вы когда-нибудь у себя за спиной крылья?

- Примеры заданий на формирование коммуникации

Лабораторные работы

Лабораторная работа 1

СРАВНЕНИЕ КОЛИЧЕСТВ ТЕПЛОТЫ ПРИ СМЕШИВАНИИ ВОДЫ РАЗНОЙ ТЕМПЕРАТУРЫ

- Примеры заданий на формирование кооперации

© АО «Издательство «Просвещение», 2021

Использование современных научных тенденций при изложении материала

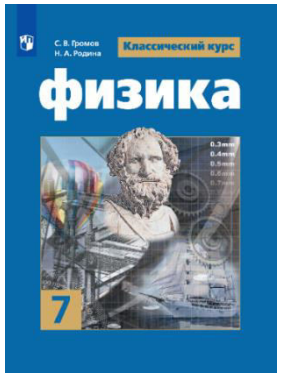

ГЛАВА 2. Строение вещества

§ 6. Молекулы и атомы

Можно привести следующее сравнение. Если бы размеры всех тел увеличились в миллион раз (при этом толщина человеческого пальца стала бы равна 10 км), то тогда и молекула оказалась бы размером всего в половину точки печатного шрифта этого учебника.

- Установление аналогий

Опыт по определению размеров молекул. Для определения размеров молекул были проведены разные опыты. Опишем один из них.

В чисто вымытый большой сосуд налили воду и на её поверхность поместили каплю масла. Масло начало растекаться по поверхности воды, образуя плёнку. По мере растекания масла толщина плёнки

Толщина плёнки h равна отношению её объёма V к площади S:

$$h = \frac{V}{S}. \quad (6.1)$$

Объём плёнки — это объём той капли, которую поместили на поверхность воды. Его измеряют заранее; для этого пользуются измерительным цилиндром — мензуркой. При помощи пипетки в пустую мензурку капают несколько десятков капель масла и измеряют их общий объём; разделив затем этот объём на число капель, находят объём одной капли.

- Все способы определения размеров молекул

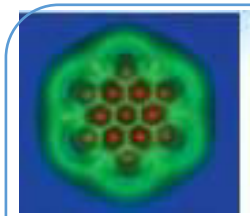

Изображения молекул и атомов. Современная техника позволяет получить фотографии отдельных атомов и молеку
ведён снимок молекулы, п
микроскопа. Фотография
ставлена на рисунке 2.7.

Атомы — очень мален

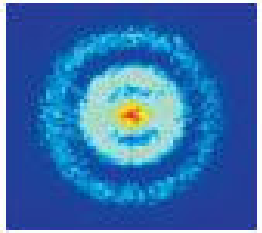

Нанотехнологии. Человечество подошло к новой эре — эре нанотехнологий. Нанотехнологии — это область знаний, позволяющая управлять процессами в области очень маленьких размеров — порядка 10^{-9} м. Физики в настоящее время научились работать с отдельными группами атомов и создавать на их основе

- Использование современных научных тенденций

© АО «Издательство «Просвещение», 2021

ПРОСВЕЩЕНИЕ

Компоненты линии УМК ГРОМОВ С.В., РОДИНА Н.А.

	7 класс	8 класс	9 класс
Учебник / ЭФУ*	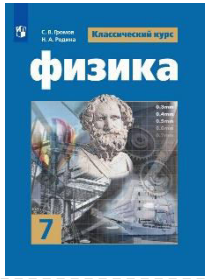	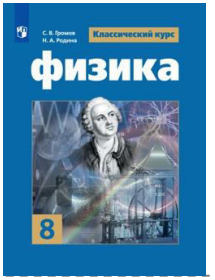	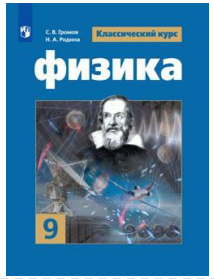
Рабочая программа / Методические рекомендации		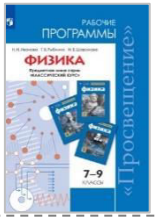 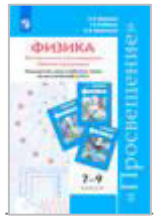	
Технологические карты уроков **НОВИНКА II квартал 2021**			
Обучающий тренажёр	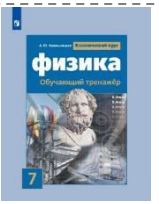	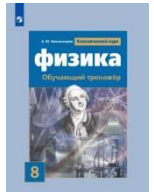	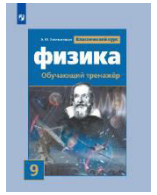
Контрольные и самостоятельные работы **НОВИНКА II квартал 2021**	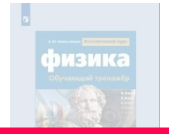	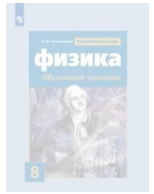	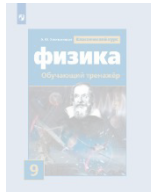

* в электронной форме на сайте shop.prosv.ru

в электронной форме на сайте prosv.ru

в электронной форме на сайте prosv.ru

ПРОСВЕЩЕНИЕ

УМК Л.Э. Генденштейна

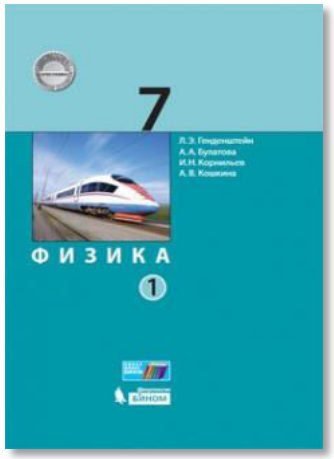

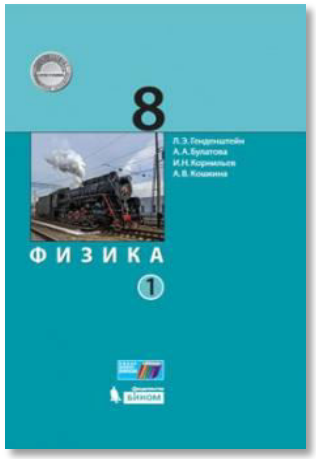

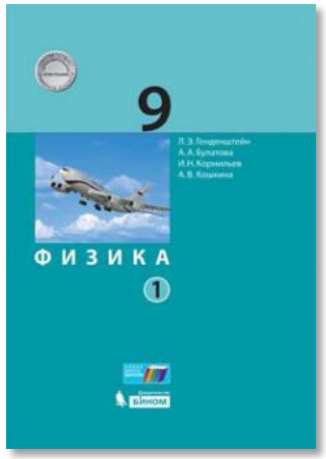

Содержание

- Линия УМК Л.Э. Генденштейна
- Изучение темы через постановку опытов
- Применение активных методов обучения: работа с графиками
- Применение активных методов обучения: решение ситуационных задач
- Компоненты линии УМК

© АО «Издательство «Просвещение», 2021

Линия УМК Л.Э. Генденштейна

СОВРЕМЕННЫЙ КУРС ПО ФИЗИКЕ, ОРИЕНТИРОВАННЫЙ НА САМОСТОЯТЕЛЬНУЮ ЭКСПЕРИМЕНТАЛЬНУЮ ДЕЯТЕЛЬНОСТЬ УЧАЩИХСЯ

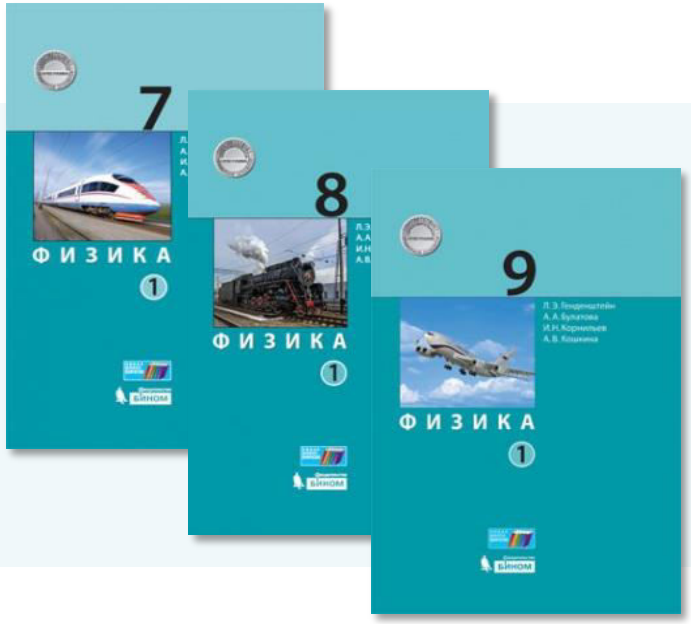

- ✓ При изложении материала использован метод ключевых ситуаций
- ✓ Представлены задания на межпредметную связь, проектную и исследовательскую деятельность
- ✓ Представлены все типы лабораторных работ
- ✓ Преемственность с линией УМК Л.Э. Генденштейна в средней школе

№ ФПУ: 1.1.2.5.1.2.1
1.1.2.5.1.2.2
1.1.2.5.1.2.3

Состав УМК:

- Учебник, ЭФУ
- Рабочая программа, методические рекомендации (на сайте lbz.ru)
- Методическое пособие с указаниями к решению некоторых олимпиадных задач
- Самостоятельные и контрольные работы (на сайте lbz.ru)
- Тетрадь для лабораторных работ

© АО «Издательство «Просвещение», 2021

Изучение темы через постановку опытов

Поставим опыт

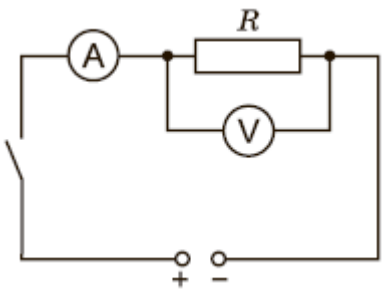

На рисунке 18.1, *а* изображена схема электрической цепи для изучения зависимости силы тока в проводнике от напряжения на нём.

На схеме мы использовали другое обозначение источника тока: два небольших кружка с указанием знаков полюсов источника. Мы будем использовать его иногда и в дальнейшем.

В качестве источника тока в данном опыте удобно использовать источник тока с *регулируемым* напряжением. Ниже мы рассмотрим, как можно проводить подобный опыт, используя источник *постоянного* напряжения (например, батарейку).

Изменяя напряжение источника тока, мы изменяем напряжение на резисторе: это напряжение показывает *вольтметр*.

1. Как подключён вольтметр к резистору — последовательно или параллельно?

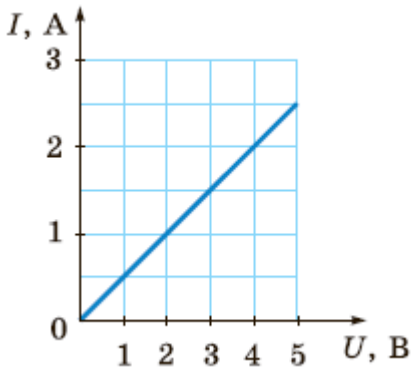

Снимая показания вольтметра и амперметра, можно построить график зависимости силы тока от напряжения[1]. Этот график показан на рисунке 18.1, *б*.

В честь Ома *единицу сопротивления* в СИ назвали *ом* (Ом).

2. Используя формулу закона Ома, докажите, что $1\ \text{Ом} = \frac{1\ \text{В}}{1\ \text{А}}$.

Велико ли сопротивление 1 Ом?

Изучение темы через постановку опытов, включение в текст дополнительных вопросов и заданий (диалог)

© АО «Издательство «Просвещение», 2021

Применение активных методов обучения: решение ситуационных задач, работы с графиками

Формула закона Ома связывает *три* величины: силу тока I в проводнике, напряжение U на нём и сопротивление проводника R. Следовательно, используя эту формулу, можно найти *любую* из этих трёх величин, если известны две остальные.

3. Используя формулу закона Ома, поставьте и решите задачи с численными данными:
   а) на нахождение I по заданным U и R;
   б) на нахождение U по заданным I и R;
   в) на нахождение R по заданным U и I.

   Подберите численные данные так, чтобы ответы были следующими: 2 А; 12 В; 5 Ом.

4.

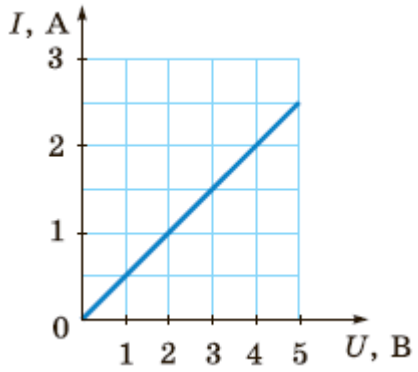

Чему равно сопротивление проводника в опыте, которому соответствует график на рисунке 18.1, *б*?

$$I = \frac{U}{R}.$$

Активные методы решения задач

Ставим и решаем задачи

6. Два резистора сопротивлениями 1 Ом и 2 Ом соединены последовательно и подключены к источнику постоянного напряжения. Вольтметр, подключённый к первому резистору, показывает 4 В.

Можно ли сказать, что № 6 задача? Почему? Какие вопросы можно задать к ситуации?

а) Начертите в тетради схему цепи и изобразите на ней вольтметр.
б) Чему равна сила тока в первом проводнике?
в) Чему равна сила тока во втором проводнике?
г) Что покажет вольтметр, если подключить его ко второму резистору?

© АО «Издательство «Просвещение», 2021

Применение активных методов обучения: решение ситуационных задач, работы с графиками

ЗАДАНИЯ ДЛЯ САМОСТОЯТЕЛЬНОЙ РАБОТЫ

Первый уровень

23. Электрический чайник включён в сеть с напряжением 220 В. Чему равна сила тока в нагревательном элементе чайника, если его сопротивление во время работы равно 40 Ом?

24. Чему равно сопротивление спирали лампы в рабочем состоянии, если на цоколе лампы написано «1 В; 50 мА»?

Второй уровень

33.

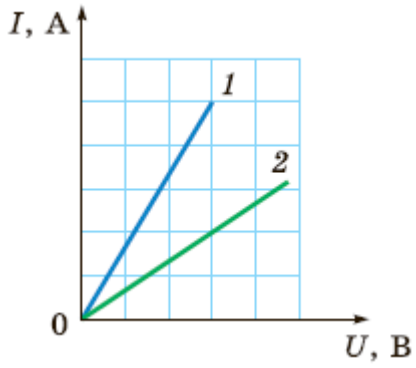

На рисунке 18.7 приведены графики зависимости силы тока в участке цепи от напряжения на его концах для двух проводников. Сопротивление какого из них больше и во сколько раз?

34. Постройте в тетради графики зависимости $I(U)$ для двух резисторов, если известно, что сопротивление одного из них в 3 раза больше, чем сопротивление другого, причём сопротивление одного из резисторов равно 6 Ом.

Третий уровень

40. Чему равна масса железной проволоки с площадью поперечного сечения 0,5 мм^2, которую надо взять для изготовления реостата с максимальным сопротивлением 6 Ом?

41. Сила тока в нихромовой спирали равна 0,6 А. Какова длина провода, из которого изготовлена спираль, если напряжение на её концах 15 В, а площадь поперечного сечения провода 0,2 мм^2?

42. Чему равна площадь поперечного сечения медной проволоки длиной 40 м, сила тока в которой 2 А при напряжении на её концах 5 В?

43. Какой из двух алюминиевых проводов *одинаковой массы* имеет большее сопротивление и во сколько раз большее, если диаметр первого провода в 2 раза больше диаметра второго?

44. Составьте задачу о медном и алюминиевом проводах различной длины и различного сечения.

45. Составьте задачу по теме «Удельное сопротивление», ответом которой было бы «Из золота».

ДОМАШНЯЯ ЛАБОРАТОРИЯ

46. По данным, указанным на цоколе лампочки накаливания для карманного фонарика, рассчитайте сопротивление нити накала в рабочем состоянии. Придумайте, как измерить в школьном кабинете физики сопротивление этой же нити при температуре, близкой к комнатной. Сравните полученные значения сопротивления и сделайте вывод.

© АО «Издательство «Просвещение», 2021

ПРОСВЕЩЕНИЕ

КОМПОНЕНТЫ ЛИНИИ УМК АВТОРОВ ГЕНДЕНШТЕЙН Л.Э. И ДР.

	7 класс	8 класс	9 класс	
Учебник / ЭФУ*	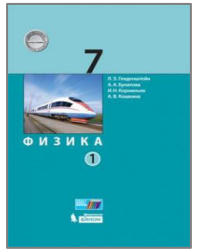	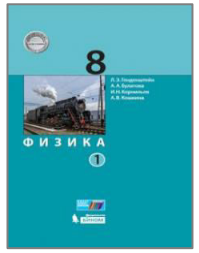	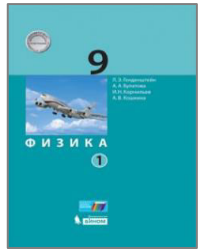	* в электронной форме на сайте shop.prosv.ru
Рабочая программа / Методическое пособие с указанием к решению олимпиадных задач				в электронной форме на сайте lbz.ru
Самостоятельные и контрольные работы	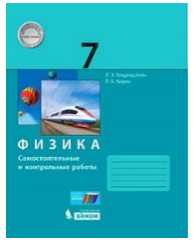	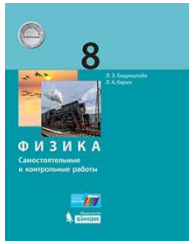	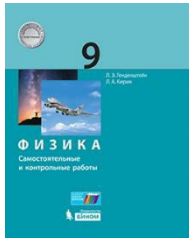	в электронной форме на сайте lbz.ru
Тетрадь для лабораторных работ	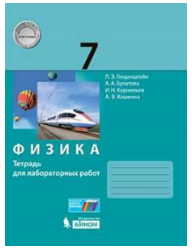	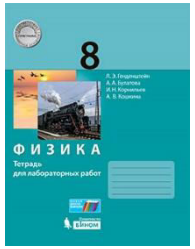	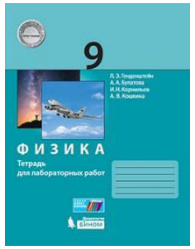	

ПРОСВЕЩЕНИЕ

УМК «СФЕРЫ»

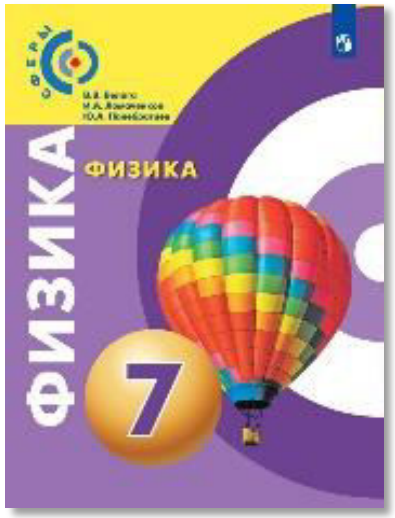

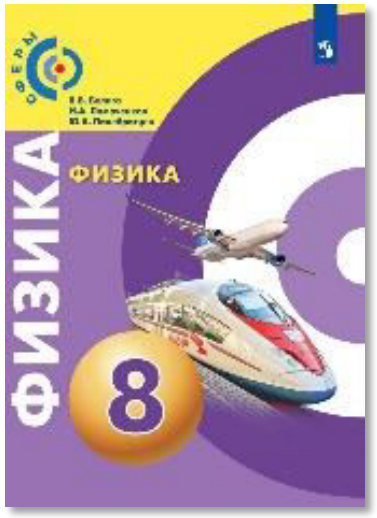

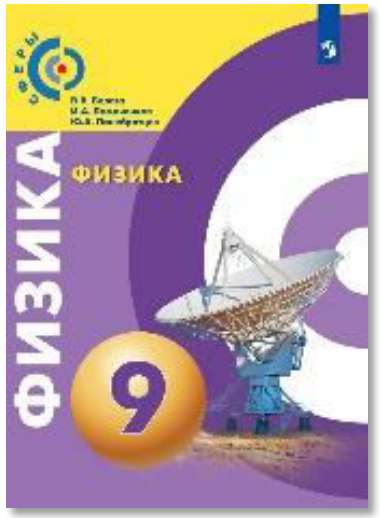

Содержание

- Линия УМК «Сферы»
- Ёмкость без потери содержания
- Упор на практическое применение физики
- Задачник и практикум с лабораторными работами в самом учебнике
- Компоненты линии УМК «Сферы»

© АО «Издательство «Просвещение», 2021

Линия УМК «Сферы» В. В. Белага, Ю. А. Панебратцев, И. А. Ломаченков

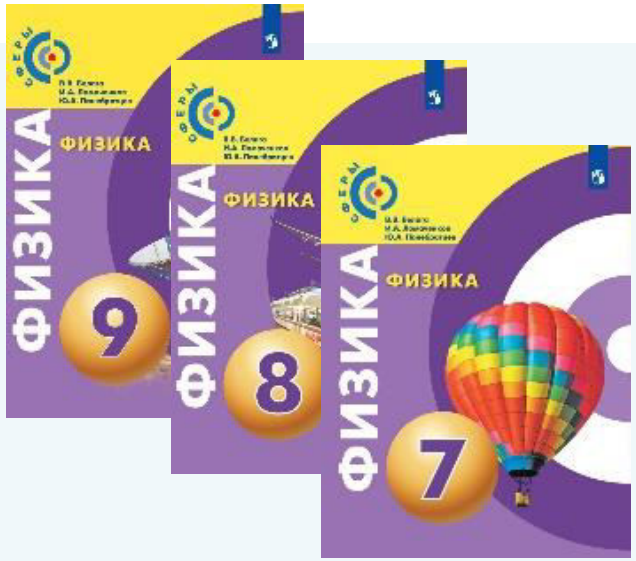

СОВРЕМЕННЫЙ ПРАКТИКО-ОРИЕНТИРОВАННЫЙ КУРС ПО ФИЗИКЕ

- ✓ Ёмкость без потери содержания: разворот учебника – параграф
- ✓ Яркость и красочность оформления
- ✓ Сделан упор на практическое применение физики
- ✓ Задачник и практикум с лабораторными работами в самом учебнике
- ✓ Преемственность с УМК «Сферы» 10-11 класс (базовый уровень)

№ ФПУ: 1.1.2.5.1.1.1
1.1.2.5.1.1.2
1.1.2.5.1.1.3

Состав УМК:

- Учебник, ЭФУ
- Рабочие программы (на сайте prosv.ru)
- Тетрадь-тренажёр
- Тетрадь-экзаменатор
- Тетрадь-практикум
- Электронное приложение (на сайте prosv.ru)
- Конструкторы уроков (на сайте prosv.ru)

© АО «Издательство «Просвещение», 2021

СТРУКТУРА КУРСА:

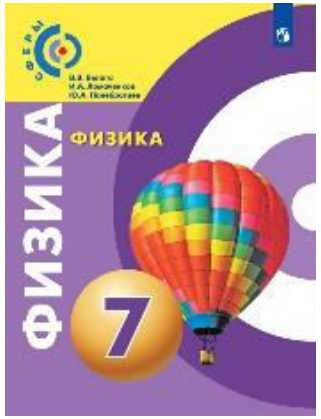

1. Введение
2. Строение вещества
3. Движение. Масса. Взаимодействие
4. Силы вокруг нас
5. Давление твёрдых тел, жидкостей и газов
6. Атмосферное давление
7. Закон Архимеда. Плавание тел
8. Работа. Мощность. Энергия
9. Простые механизмы

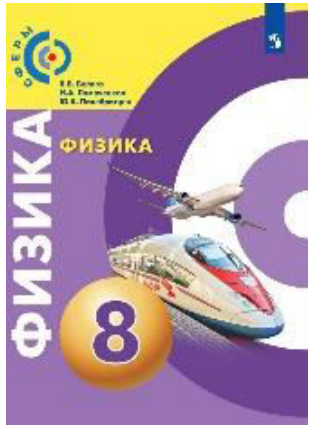

1. Внутренняя энергия
2. Изменение агрегатных состояний вещества
3. Тепловые двигатели
4. Электрический заряд
5. Электрический ток
6. Расчёт характеристик электрических цепей
7. Магнитное поле
8. Основы кинематики
9. Основы динамики

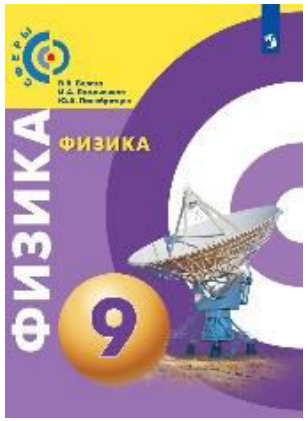

1. Повторение
2. Движение вблизи поверхности Земли
3. Механические колебания и волны
4. Звук
5. Электромагнитные колебания и волны
6. Геометрическая оптика
7. Электромагнитная теория света
8. Квантовые явления
9. Строение и эволюция Вселенной

© АО «Издательство «Просвещение», 2021

МЕЖПРЕДМЕТНЫЕ СВЯЗИ И ПРАКТИЧЕСКАЯ ОРИЕНТАЦИЯ

В быту мы привыкли к тому, что при нагреве воды источник тепла располагается снизу. Нагревательные приборы в комнате также всегда расположены внизу.
Опыты показывают, что при нагревании сверху как жидкостей, так и газов конвекции не происходит. В этом случае просто не возникает выталкивающая сила, так как нагретые слои с меньшей плотностью располагаются сверху.

МОИ ФИЗИЧЕСКИЕ ИССЛЕДОВАНИЯ

Изучите изменение температуры раствора в процессе растворения поваренной соли в воде. Зафиксируйте максимальное изменение температуры и объясните наблюдаемое явление.

«ПОМОЩНИК»

- Налейте в мензурку 30–40 мл воды и насыпьте в воду 8–10 г поваренной соли.
- Поместите в воду термометр.
- Для ускорения процесса растворения соли можно осторожно помешивать воду стеклянной палочкой.

Естественная и вынужденная конвекция лежат в основе действия отопительной системы зданий. Нагревание воды может производиться либо непосредственно в здании при помощи специального котла, либо за пределами отапливаемого помещения при наличии системы центрального отопления. Горячая вода, поступающая в дом или нагретая в котле, поднимается вверх, а затем спускается по трубам и распределяется по помещениям, отдавая тепло в радиаторах.

Для практической ориентации и более глубокого понимания используются рубрики «Мои физические исследования» и «Обратите внимание»

РЕФЛЕКСИЯ

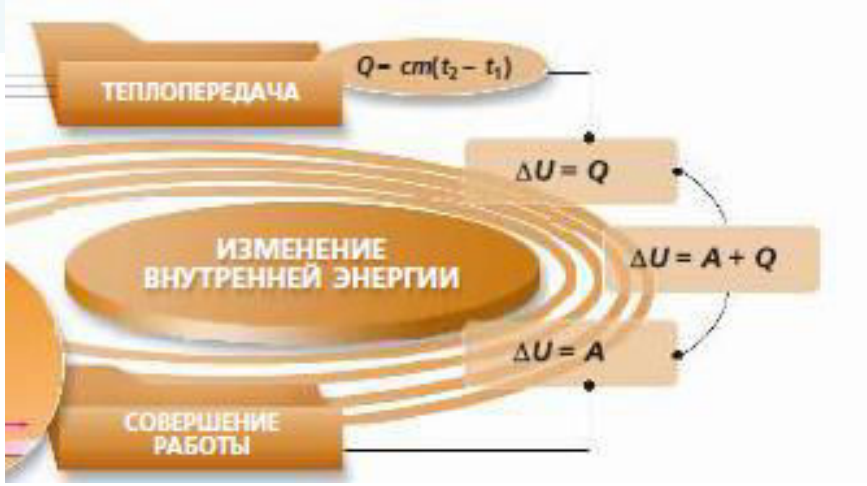

ПОДВЕДЁМ ИТОГИ

- Хаотичное движение частиц, из которых состоят тела, называют тепловым движением.
- Температура является мерой средней кинетической энергии молекул тела.
- Энергию движения и взаимодействия частиц, из которых состоит тело, называют внутренней энергией тела.
- При переходе механической энергии во внутреннюю полная энергия сохраняется.
- Внутреннюю энергию тела можно изменить путём совершения работы и путём теплопередачи.
- Процесс передачи энергии от более нагретого тела или участков тела к менее нагретым называется теплопередачей или теплообменом.
- Существует три вида теплопередачи: теплопроводность, конвекция и излучение.
- Энергия, которую получает или теряет тело при теплопередаче, называется количеством теплоты.

После прохождения темы удобно проводить обобщающее повторение с помощью рубрики «Подведём итоги»

© АО «Издательство «Просвещение», 2021

ЗАДАЧНИК И ПРАКТИКУМ В УЧЕБНИКЕ

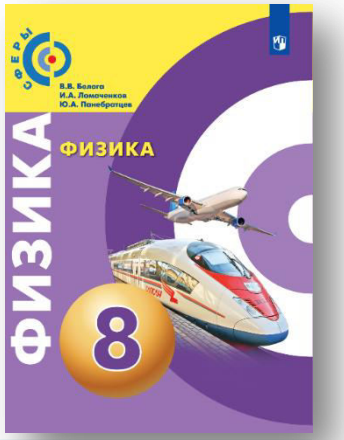

Учебник

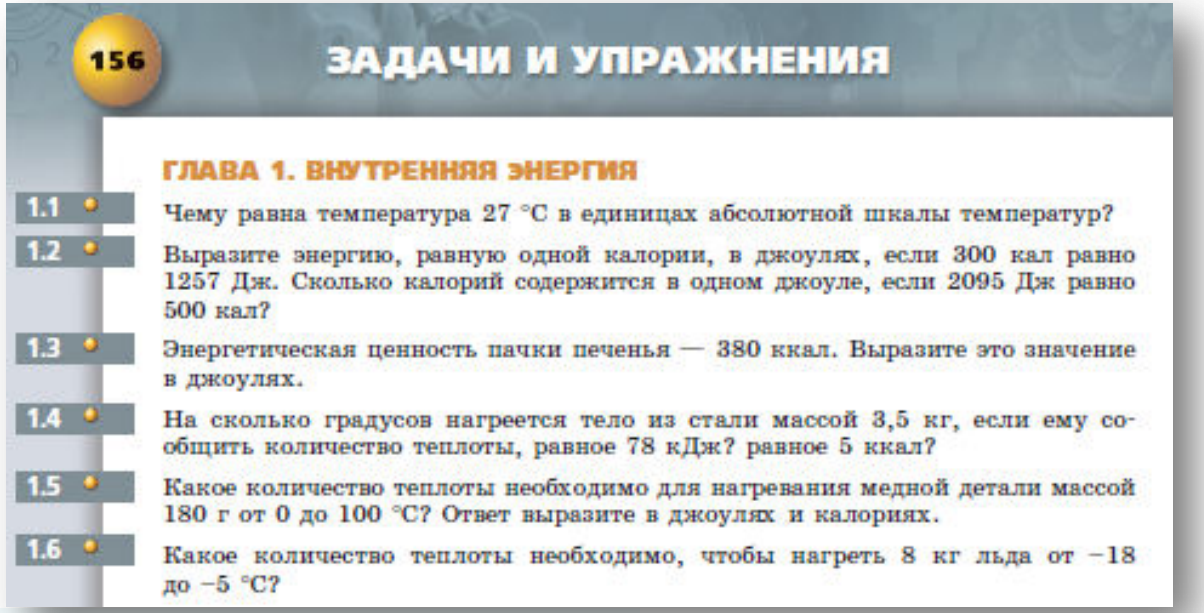

156 ЗАДАЧИ И УПРАЖНЕНИЯ

ГЛАВА 1. ВНУТРЕННЯЯ ЭНЕРГИЯ

1.1 Чему равна температура 27 °С в единицах абсолютной шкалы температур?

1.2 Выразите энергию, равную одной калории, в джоулях, если 300 кал равно 1257 Дж. Сколько калорий содержится в одном джоуле, если 2095 Дж равно 500 кал?

1.3 Энергетическая ценность пачки печенья — 380 ккал. Выразите это значение в джоулях.

1.4 На сколько градусов нагреется тело из стали массой 3,5 кг, если ему сообщить количество теплоты, равное 78 кДж? равное 5 ккал?

1.5 Какое количество теплоты необходимо для нагревания медной детали массой 180 г от 0 до 100 °С? Ответ выразите в джоулях и калориях.

1.6 Какое количество теплоты необходимо, чтобы нагреть 8 кг льда от −18 до −5 °С?

1.

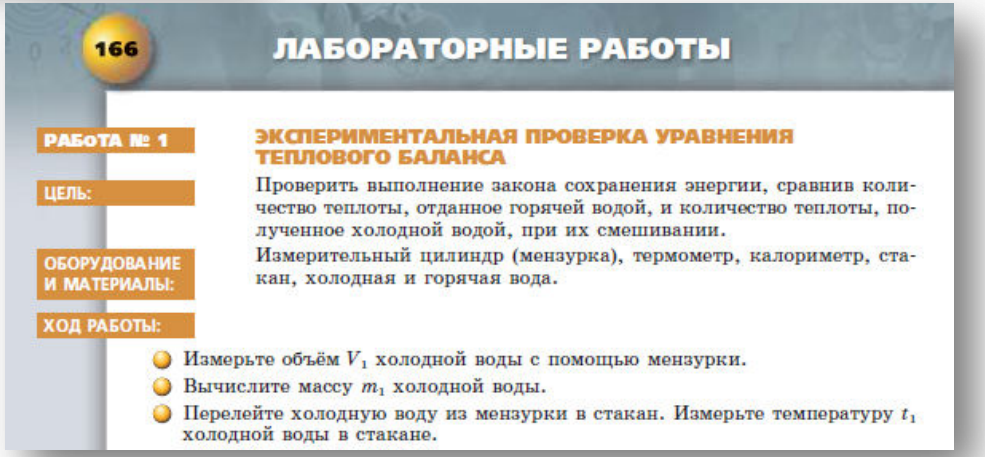

13 Система оценки уровня сложности задания

базовый повышенный высокий

166 ЛАБОРАТОРНЫЕ РАБОТЫ

РАБОТА № 1 ЭКСПЕРИМЕНТАЛЬНАЯ ПРОВЕРКА УРАВНЕНИЯ ТЕПЛОВОГО БАЛАНСА

ЦЕЛЬ: Проверить выполнение закона сохранения энергии, сравнив количество теплоты, отданное горячей водой, и количество теплоты, полученное холодной водой, при их смешивании.

ОБОРУДОВАНИЕ И МАТЕРИАЛЫ: Измерительный цилиндр (мензурка), термометр, калориметр, стакан, холодная и горячая вода.

ХОД РАБОТЫ:

- Измерьте объём V_1 холодной воды с помощью мензурки.
- Вычислите массу m_1 холодной воды.
- Перелейте холодную воду из мензурки в стакан. Измерьте температуру t_1 холодной воды в стакане.

Программные лабораторные ВНУТРИ учебника

© АО «Издательство «Просвещение», 2021

ПРОСВЕЩЕНИЕ

УМК Н.С. Пурышевой, Н.Е. Важеевской

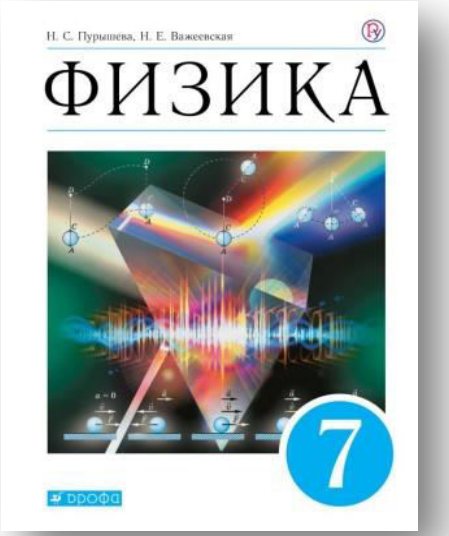

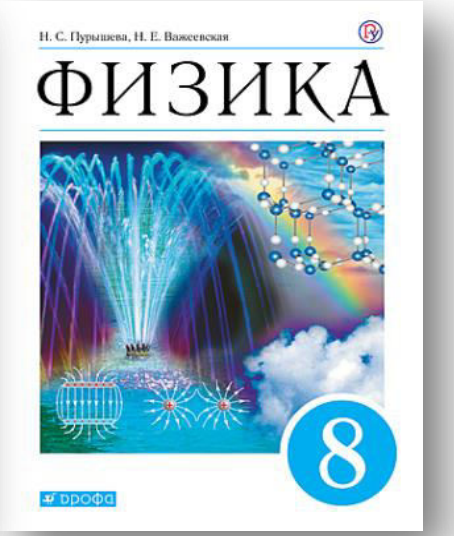

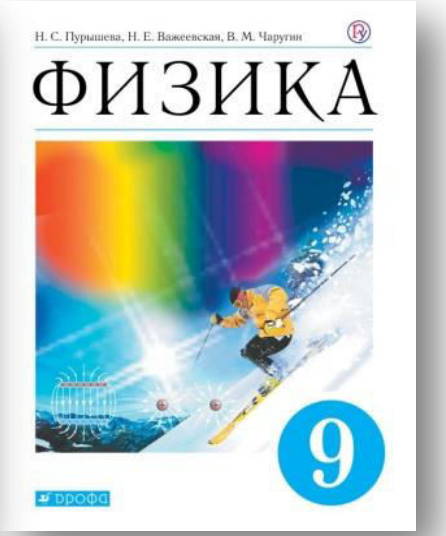

Содержание

- Линия УМК Н.С. Пурышевой, Н.Е. Важеевской
- Структурированное представление материала
- Систематизация знаний по итогам каждой темы
- Подготовка к ОГЭ: решение задач
- Компоненты линии УМК Н.С. Пурышевой, Н.Е. Важеевской

© АО «Издательство «Просвещение», 2021

Линия УМК Н.С. Пурышевой, Н.Е. Важеевской

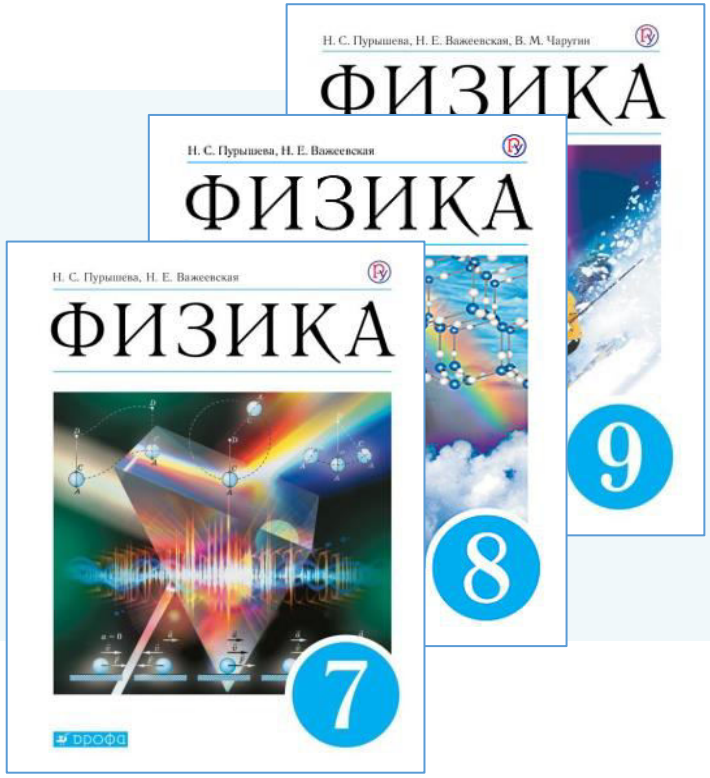

СОЧЕТАНИЕ ТРАДИЦИЙ И ИННОВАЦИЙ ПРИ ИЗУЧЕНИИ КУРСА ФИЗИКИ

- ✓ Структурированное представление материала
- ✓ Систематизация знаний по итогам каждой темы
- ✓ Развитие методологических знаний и умений
- ✓ Отработка всех видов деятельности, необходимых на ОГЭ
- ✓ Система обучения решению задач
- ✓ Преемственность с УМК «Физика»10-11 класс тех же авторов

№ ФПУ: 1.1.2.5.1.8.1
1.1.2.5.1.8.2
1.1.2.5.1.8.3

Состав УМК:

- Учебник, ЭФУ
- Рабочая программа и методические пособия (на сайте rosuchebnik.ru)
- Рабочие тетради

© АО «Издательство «Просвещение», 2021

Структурирование параграфов

§ 22. Работа и кинетическая энергия

✓ В каком случае можно говорить, что тело обладает кинетической энергией?
✓ От чего зависит кинетическая энергия тела?

1. Предположим, что снаряд, летящий с некоторой скоростью, попадает в доску, пробивает её насквозь и вылетает. Снаряд совершил работу по преодолению трения, следовательно, он обладал энергией вследствие своего движения.

Энергию, которой обладает тело вследствие своего движения, называют кинетической энергией.

Выясним, от чего зависит кинетическая энергия.

2. Предположим, что на тело массой m действует некоторая сила. Тело при этом перемещается и приобретает ускорение. При перемещении тела сила совершает работу.

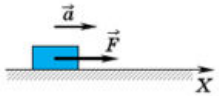

Рис. 76

Будем считать, что сила и перемещение направлены в одну сторону вдоль одной прямой (рис. 76). Если координатная ось X направлена в ту же сторону, то проекции на эту ось силы, перемещения и ускорения движения равны их модулям.

Сила F, действующая на тело, совершает работу $A = Fs$. Из второго закона Ньютона найдём силу: $F = ma$.

Ускорение, с которым движется тело, равно: $a = \frac{v^2 - v_0^2}{2s}$.

Подставив в формулу работы выражения для силы и перемещения, получим:

$$A = m\frac{v^2 - v_0^2}{2s}s = m\left(\frac{v^2}{2} - \frac{v_0^2}{2}\right) = \frac{mv^2}{2} - \frac{mv_0^2}{2}.$$

В левой части равенства стоит работа силы. В правой части равенства стоит разность величин, характеризующих состояние движущегося тела в некоторые моменты времени. Эти величины называют кинетической энергией тела в конечном и начальном

Систематизация знаний

Величина \ Вид движения	Прямолинейное: Равномерное	Прямолинейное: Равноускоренное	По окружности с постоянной по модулю скоростью
Ускорение	$\vec{a} = 0$	$\vec{a} = \text{const}$; $\vec{a} = \frac{\vec{v} - \vec{v}_0}{t}$; $a_x = \frac{v_x - v_{0x}}{t}$	$a = \frac{v^2}{R}$; $a = \omega^2 R$
Скорость	$\vec{v} = \frac{\vec{s}}{t}$; $v_x = \frac{s_x}{t}$	$\vec{v} = \vec{v}_0 + \vec{a}t$; $v_x = v_{0x} + a_x t$	$v = \frac{2\pi R}{T}$; $\omega = \frac{2\pi}{T}$
Перемещение	$\vec{s} = \vec{}t$; $s_x = v_x t$	$\vec{s} = \vec{v}_0 t + \frac{\vec{a}t^2}{2}$; $s_x = v_{0x}t + \frac{a_x t^2}{2}$	
Координата	$x = x_0 + v_x t$	$x = x_0 + v_{0x}t + \frac{a_x t^2}{2}$	

© АО «Издательство «Просвещение», 2021

Подготовка к ОГЭ: решение задач, работа с графиками; работа с векторами

4. *Пример решения задачи*

Каков вес лётчика массой 70 кг, выполняющего «мёртвую петлю», в нижней и верхней точках траектории, если радиус петли 200 м, а скорость самолёта при прохождении петли 100 м/с?

Дано:
$m = 70$ кг
$R = 200$ м
$v = 100$ м/с
$g = 10$ м/с^2

P_1 — ?
P_2 — ?

Решение:
На лётчика в нижней и верхней точках траектории действуют сила тяжести $\vec{F}_{тяж}$ и сила реакции со стороны кресла $\vec{N}$ (рис. 55). Сила реакции опоры по третьему закону Ньютона равна по модулю весу лётчика: $P = N$.
В соответствии со вторым законом Ньютона можно записать:

7. *Пример решения задачи*

Теплоход движется вниз по течению реки со скоростью $u_1 = 21$ км/ч относительно берега, а вверх по реке — со скоростью $u_2 = 17$ км/ч. Чему равны скорость v_1 теплохода в стоячей воде и скорость v_2 течения реки?

Дано:
$u_1 = 21$ км/ч
$u_2 = 17$ км/ч

v_1 — ?
v_2 — ?

Решение:
Свяжем систему отсчёта с берегом реки (например, с деревом на берегу реки) и будем считать её неподвижной. Именно в этой системе отсчёта заданы скорости движения теплохода по течению и против течения реки.

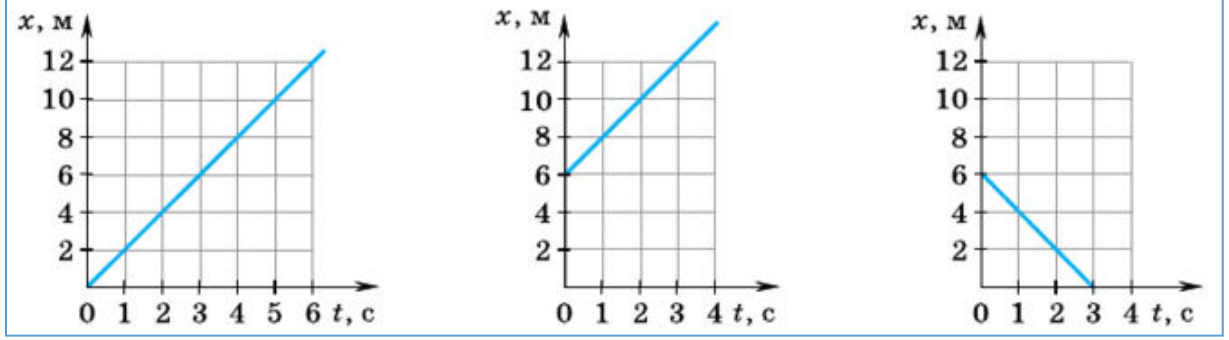

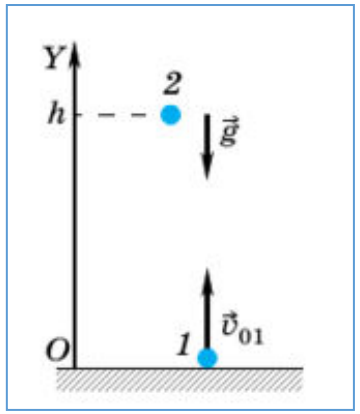

В том случае, если проекция скорости отрицательна, уравнение движения имеет вид: $x = 6 - 2t$ (м). График этой зависимости представлен на рисунке 11.

© АО «Издательство «Просвещение», 2021

ПРОСВЕЩЕНИЕ

УМК «Архимед»

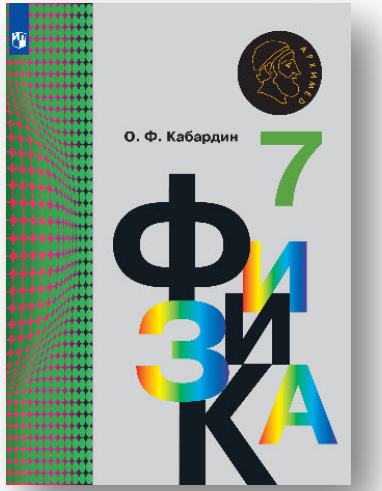

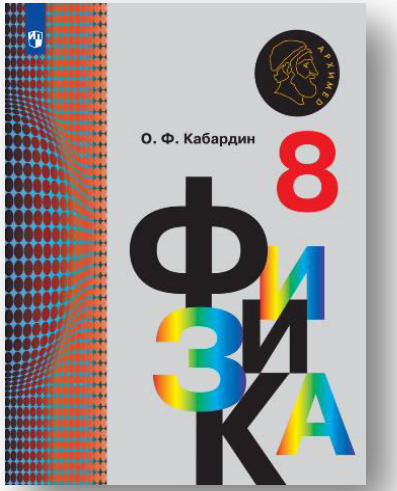

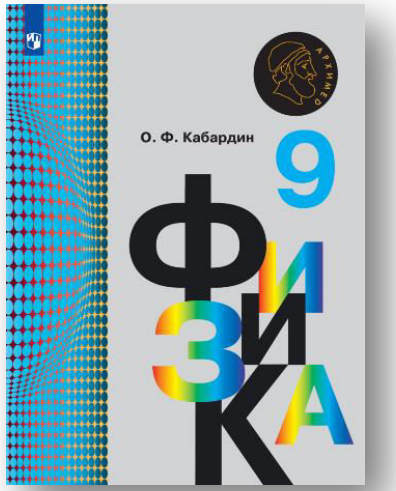

Содержание

- Линия УМК «Архимед»
- Проблемный подход при изложении материала
- Ориентация на экспериментальную деятельность учащихся
- Система подготовки к ОГЭ внутри учебника
- Компоненты линии УМК «Архимед»

© АО «Издательство «Просвещение», 2021

Линия УМК «Архимед» О.Ф. Кабардин

ТРАДИЦИОННЫЙ ПОДХОД В ПРЕПОДАВАНИИ ФИЗИКИ ДЛЯ ПРЕДПРОФИЛЬНЫХ КЛАССОВ

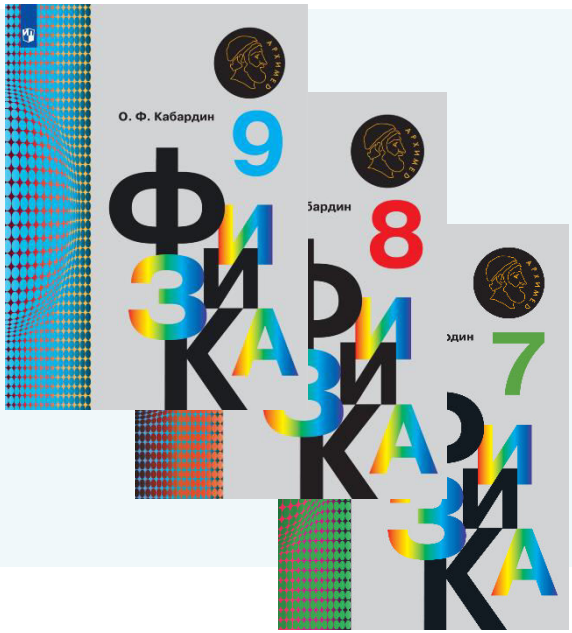

- ✓ При изложении материала использован проблемный подход
- ✓ Учебный материал ориентирован на экспериментальную деятельность учащихся
- ✓ Система подготовки к ОГЭ находится в учебнике
- ✓ Преемственность с УМК под ред. А.А. Пинского в 10-11 классах (углубленный уровень)

В ФПУ: 1.1.2.5.1.6.1
1.1.2.5.1.6.2
1.1.2.5.1.6.3

Состав УМК:

- Учебник, ЭФУ
- Рабочая программа и поурочные разработки (на сайте prosv.ru)
- Книга для учителя (на сайте prosv.ru)
- Рабочие тетради

© АО «Издательство «Просвещение», 2021

При изложении материала использован проблемный подход

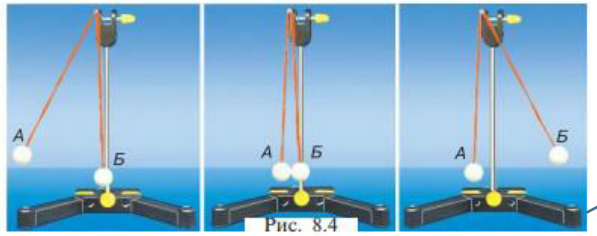

Рис. 8.4

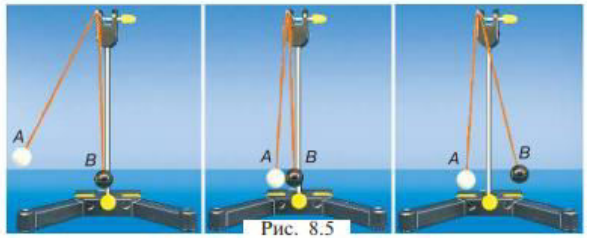

Рис. 8.5

Каждый параграф начинается с постановки проблемного вопроса через эксперимент

Дискуссия

Почему озёра зимой не промерзают до дна?

Рассмотрите таблицу зависимости плотности воды от температуры и попробуйте найти ответ на этот вопрос.

Плотность ρ воды при разной температуре t и нормальном атмосферном давлении

t, °C	ρ, кг/м³	t, °C	ρ, кг/м³	t, °C	ρ, кг/м³
0	999,841	4	999,973	8	999,849
1	999,900	5	999,965	9	999,781
2	999,941	6	999,941	10	999,700
3	999,965	7	999,902		

В каждом параграфе присутствуют дискуссионные вопросы с опорой на практическое применение физики

Творческое задание 19.2

Оборудование: несколько пар цилиндров различного радиуса, набор грузов, доска, динамометр.

Придумайте и выполните эксперименты, с помощью которых можно исследовать зависимость силы трения качения от радиуса колеса или катящегося цилиндра.

Творческие задания, которые помогают формировать навыки XXI века

© АО «Издательство «Просвещение», 2021

Система подготовки к ОГЭ находится в учебнике

Тест 1

Тест предназначен для самоконтроля результатов изучения тем **«Физические явления. Механическое движение. Скорость. Таблицы и графики».**

Тест рассчитан на решение всех заданий и оформление ответов за один урок, т. е. за 45 мин.

- Запишите время начала работы над тестом и закончите решение через 45 мин.
- Проверьте правильность своих ответов в разделе «Ответы на задания тестов».
- Попробуйте самостоятельно разобраться, в чём заключается каждая допущенная вами ошибка.
- В тех случаях, когда понять ошибку не удаётся, откройте соответствующий параграф учебника, внимательно изучите материал, относящийся к данному заданию, и попробуйте ещё раз найти правильное решение.
- Если и теперь не удаётся получить правильное решение, обратитесь за помощью к одному из своих товарищей или к учителю.

Таким образом, задачей самоконтроля является не определение доли ошибочных ответов, а выяснение того, что именно вы не поняли, с целью устранения этих пробелов.

1. Какое из слов обозначает физическое явление?
1) путь 3) самолёт
2) метр 4) испарение

2. Какое из слов является названием физического прибора?
1) кипение 3) метр
2) скорость 4) весы

3. Скорость — это
1) физическая величина
2) опыт
3) наблюдение
4) физическое явление

4. Какое из слов обозначает единицу физической величины?
1) длина 3) путь
2) секунда 4) атом

5. Сколько сантиметров в километре?

6. Расстояние между двумя точками измерили 4 раза и получили результаты 74, 74, 75 и 71 см. Чему равно среднее арифметическое значение?

7.

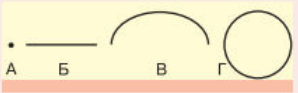

Автомобиль движется по горизонтальной дороге, неподвижный наблюдатель находится на земле. Какой буквой на рисунке Т1.1 обозначена траектория точки, отмеченной на покрышке колеса, для этого наблюдателя за один оборот колеса?

Рис. Т1.1

8. Велосипед движется равномерно по прямой горизонтальной дороге. Какой буквой на рисунке Т1.1 обозначена траектория движения точки на колесе велосипеда за один оборот колеса по наблюдению жука, сидящего на оси колеса?

9. На рисунке Т1.1 изображена траектория одной и той же точки, находящейся на колесе велосипеда, относительно разных систем отсчёта. Велосипед движется равномерно по прямой горизонтальной дороге. Где находится муравей, зафиксировавший траекторию точки А?

10. На рисунке Т1.2 представлен график зависимости пути *s*, пройденного телом, от времени *t*. Какой путь был пройден телом за вторую секунду от момента начала движения?

11. По графику зависимости пройденного телом пути *s* от времени *t* (см. рис. Т1.2) определите, с какой скоростью двигалось тело в интервале 2—4 с.

К каждому разделу разработаны тесты для самоконтроля учащихся

В каждой работе набор заданий разных форм, соответствующих форме заданий ОГЭ

В работах присутствуют как новые формы заданий, так и классический материал

© АО «Издательство «Просвещение», 2021

ПРОСВЕЩЕНИЕ

УМК А.В. Грачева и др.

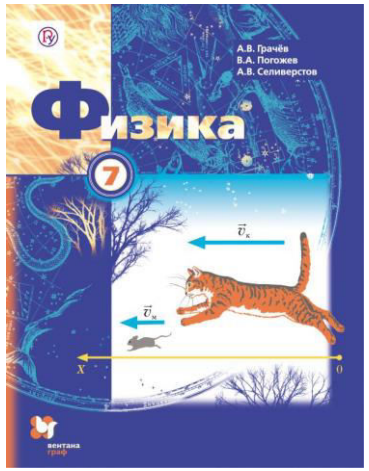

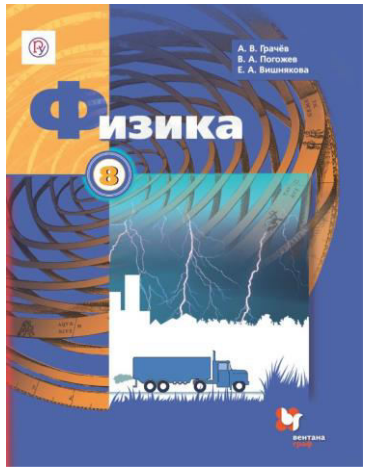

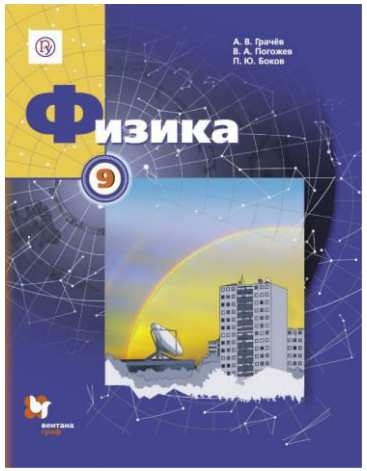

Содержание

- Линия УМК А.В. Грачева и др.
- Система обучения решению задач
- Систематизация физических знаний
- Компоненты линии УМК А.В. Грачева и др.

© АО «Издательство «Просвещение», 2021

Линия УМК А.В. Грачева и др.

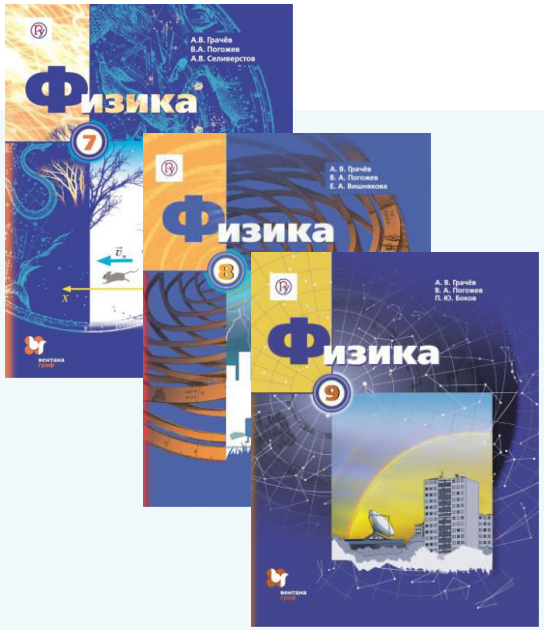

КУРС ПО ФИЗИКЕ ДЛЯ ЭФФЕКТИВНОЙ ПОДГОТОВКИ УЧАЩИХСЯ К ОЛИМПИАДАМ, ОГЭ И ЕГЭ

- ✓ В авторский коллектив входят преподаватели и учёные МГУ им. М. В. Ломоносова
- ✓ Алгоритмический подход к решению задач
- ✓ Формирование умения решать задачи всех уровней сложности
- ✓ Разъяснение трудных вопросов физической теории
- ✓ Преемственность с УМК «Физика 10-11» тех же авторов

№ ФПУ: 1.1.2.5.1.3.1
1.1.2.5.1.3.2
1.1.2.5.1.3.3

Состав УМК:

- Учебник, ЭФУ
- Рабочая программа (на сайте rosuchebnik.ru)
- Проектирование учебного курса (на сайте rosuchebnik.ru)
- Рабочие тетради
- Тетради для лабораторных работ

© АО «Издательство «Просвещение», 2021

Система обучения решению задач

Шаг 1. Выбор ИСО.

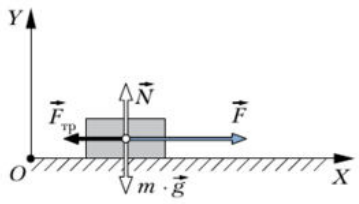

Рис. 52

Шаг 2. Запись действующих сил.

Выберем в качестве тела отсчёта стол. Ось X направим горизонтально в направлении действия силы $\vec{F}$, ось Y – вертикально вверх (рис. 52). Часы включим в момент начала действия силы $\vec{F}$.

Изобразим на рисунке силы, действующие на брусок (материальную точку): силу тяжести $m \cdot \vec{g}$ со стороны Земли, силу реакции опоры $\vec{N}$, силу $\vec{F}$, тянущую брусок, силу трения $\vec{F}_{тр}$, препятствующую движению со стороны поверхности стола.

Шаг 3. Определение проекций на координатные оси действующих на тело сил (с учётом их направлений).

Рассмотрим вначале проекции сил на ось Y. Силы $\vec{F}$ и $\vec{F}_{тр}$ перпендикулярны этой оси, поэтому их проекции на ось Y равны нулю.

Направление силы $\vec{N}$ совпадает с положительным направлением оси Y. Поэтому её проекция на эту ось положительна и равна модулю этой силы: $N_y = N$. Напротив, направление силы тяжести $m \cdot \vec{g}$ противоположно положительному направлению оси Y. Поэтому её проекция на ось Y отрицательна и равна $m \cdot g_y = -m \cdot g$.

Таким образом, сумма проекций на ось Y всех сил, действующих на брусок, равна $N - m \cdot g$.

Теперь рассмотрим проекции сил на ось X. Проекция силы $\vec{F}$ на эту ось положительна и равна модулю этой силы: $F_x = F$. Проекция силы $\vec{F}_{тр}$ на ось X отрицательна и равна $F_{трx} = -F_{тр}$. Проекции сил $\vec{N}$ и $m \cdot \vec{g}$ на ось X равны нулю, так как они перпендикулярны этой оси.

Следовательно, сумма проекций на ось X всех действующих на брусок сил равна $F - F_{тр}$.

Шаг 4. Запись уравнений движения по координатным осям.

Запишем второй закон Ньютона в проекциях на координатные оси.

$$F - F_{тр} = m \cdot a_x, \qquad (\textit{по оси } X)$$

$$N - m \cdot g = m \cdot a_y. \qquad (\textit{по оси } Y)$$

Шаг 5. Использование индивидуальных свойств сил.

На этом шаге в виде уравнений записывают выражения для сил, которые известны. В данном случае этим уравнением будет выражение, связывающее модуль силы трения скольжения $\vec{F}_{тр}$ с модулем силы реакции опоры $\vec{N}$. Так как брусок движется, то $F_{тр} = \mu \cdot N$.

- Классификация задач
- Алгоритмический метод решения задач
- Все уровни сложности

© АО «Издательство «Просвещение», 2021

Систематизация физических знаний

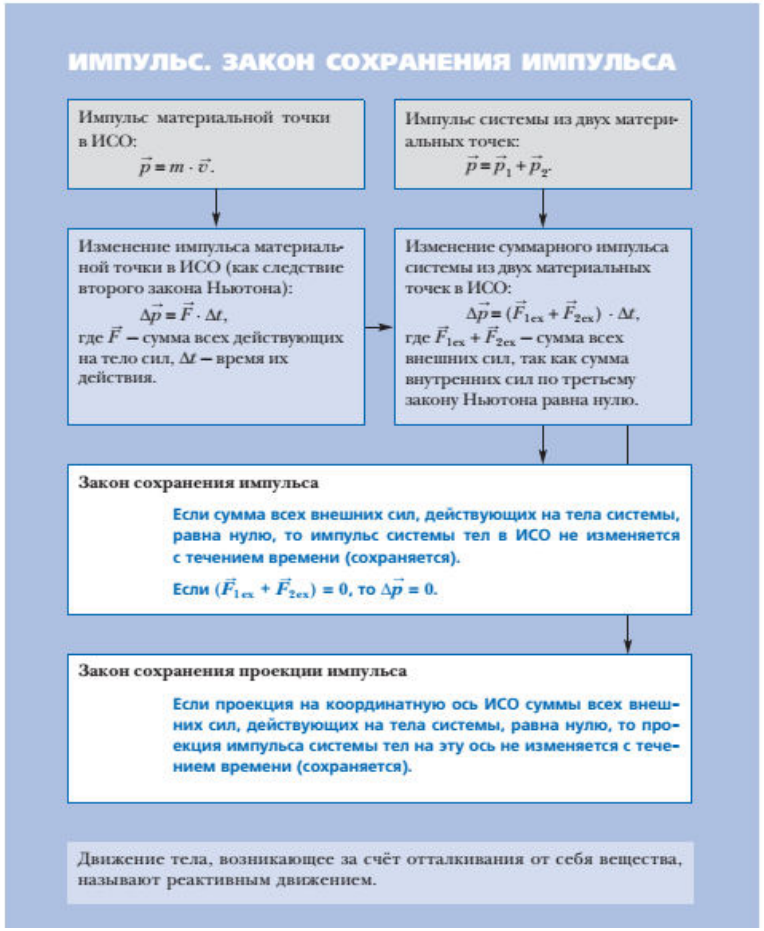

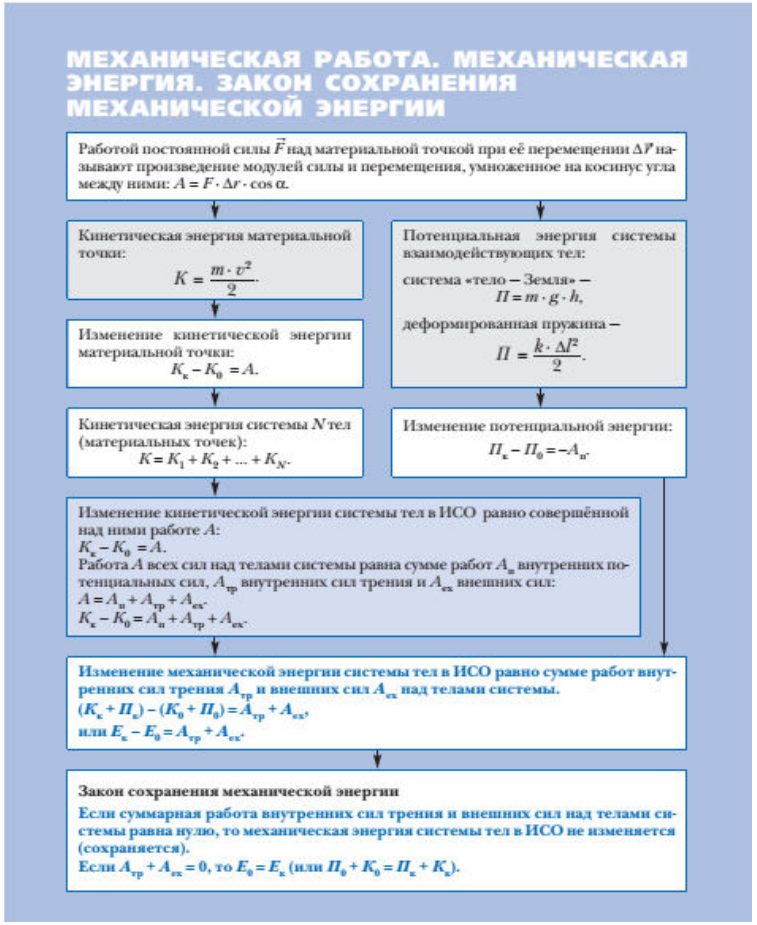

- Построение причинно-следственных связей:
  - ➢ что и откуда следует
  - ➢ зачем это нужно

- Взаимосвязи между различными частями курса

© АО «Издательство «Просвещение», 2021

ПРОСВЕЩЕНИЕ

КОМПОНЕНТЫ ЛИНИИ УМК А.В. Грачева и др.

	7 класс	8 класс	9 класс
Учебник / ЭФУ*	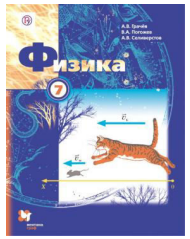	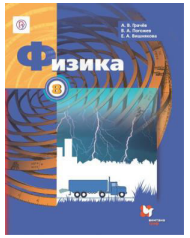	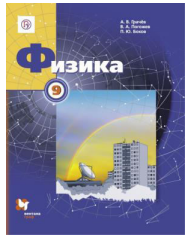
Рабочая программа		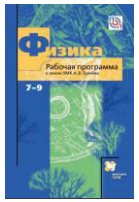	
Проектирование учебного курса	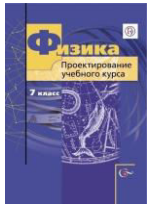	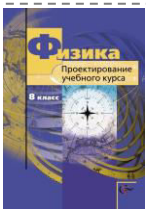	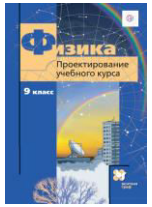
Рабочая тетрадь	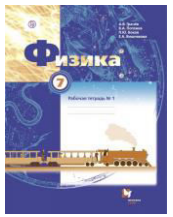 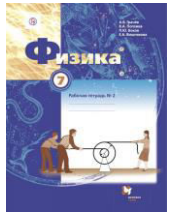	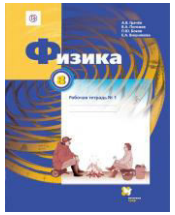 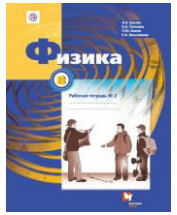	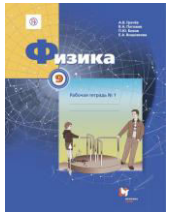 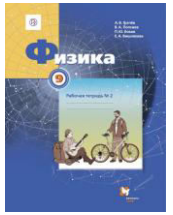 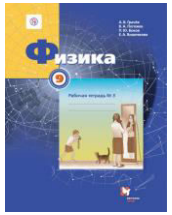
Тетрадь для лабораторных работ	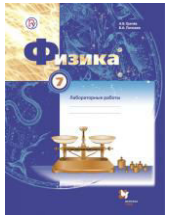	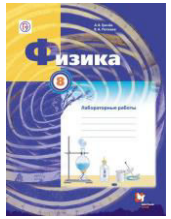	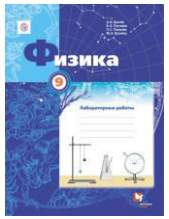

* в электронной форме на сайте shop.prosv.ru

в электронной форме на сайте rosuchebnik.ru

в электронной форме на сайте rosuchebnik.ru

Универсальные учебные пособия для основной школы
Задачники

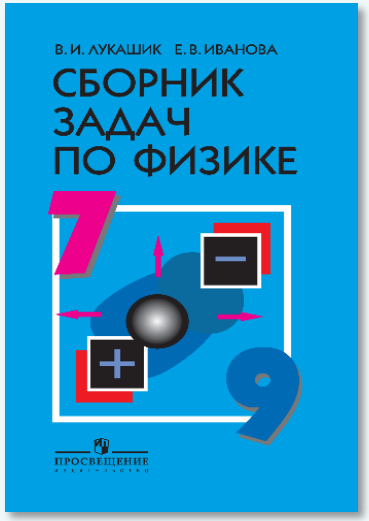

В.И. Лукашик
Е.В. Иванова

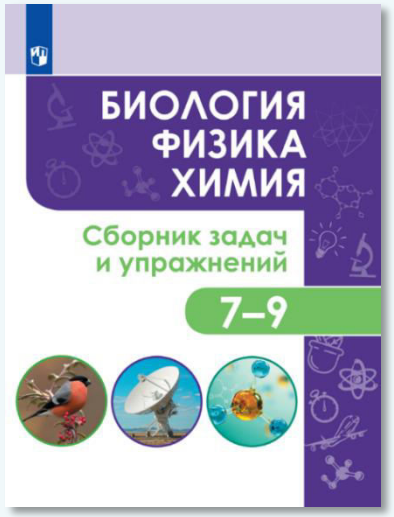

С.В. Иванеско и др.

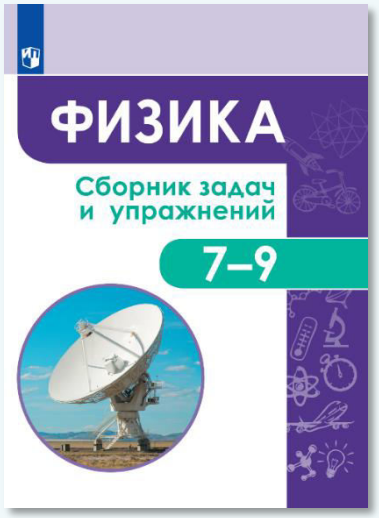

под ред. С.В. Лозовенко

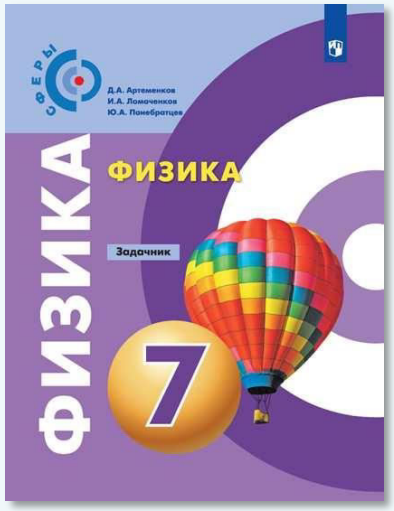

Д.А. Артеменков
И.А. Ломаченков и др.

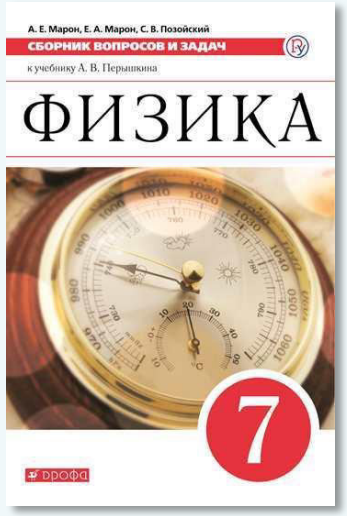

А.Е. Марон
Е.А. Марон и др.

Купить:

© АО «Издательство «Просвещение», 2021

Серия «внеурочная деятельность» для 5-11 классов
ГОТОВОЕ РЕШЕНИЕ – ЭКОНОМИЯ ВРЕМЕНИ УЧИТЕЛЯ

- ✓ Позволяет развивать навыки проектной и исследовательской деятельности
- ✓ Способствует формированию креативного мышления
- ✓ Обеспечивает сопровождение образовательной деятельности учащихся в разных формах: учебное занятие, практическая работа, учебный проект, учебное исследование, экскурсия
- ✓ Основана на практико-ориентированном подходе
- ✓ Расширяет кругозор учащихся, способствует углублению знаний по изучаемым предметам
- ✓ Сборник примерных рабочих программ в свободном доступе на сайте

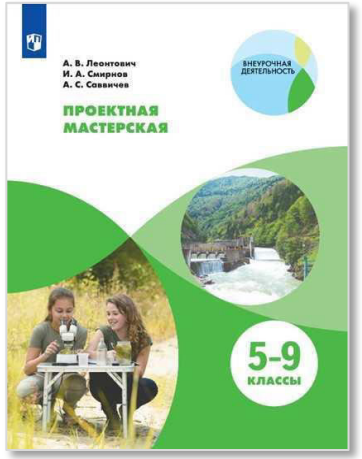

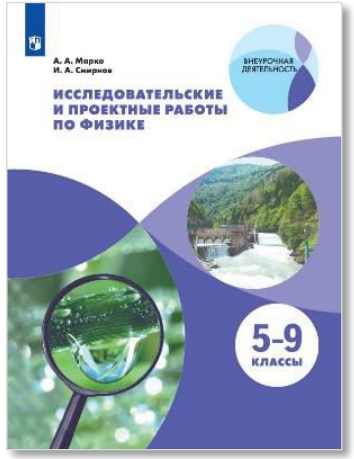

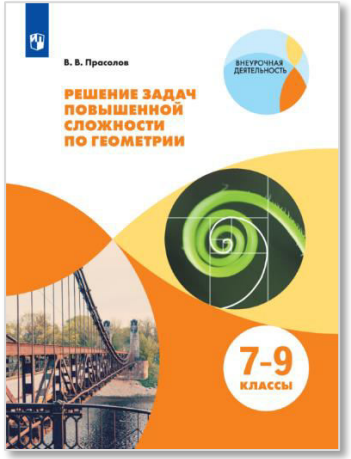

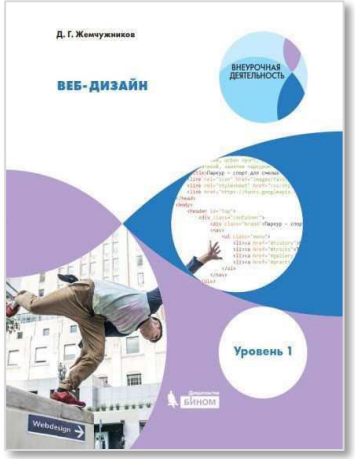

Купить:

© АО «Издательство «Просвещение», 2021

Широкий выбор учебных пособий по функциональной грамотности

Электронный БАНК ЗАДАНИЙ

Полнофункциональный цифровой тренажер, который имитирует задания PISA для начальной и основной школы

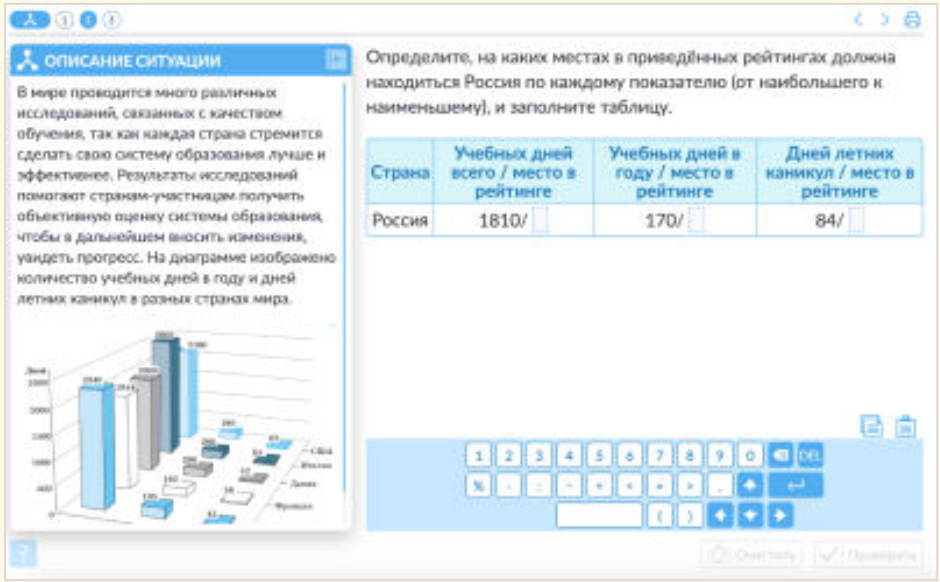

ОТКРЫТЬ БАНК ЗАДАНИЙ

Серии печатных пособий

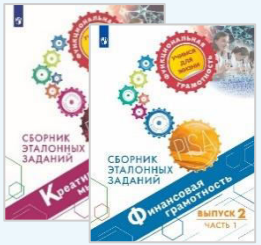

Функциональная грамотность. Учимся для жизни
Индивидуальные обучающие пособия для 5-9 классов
(все виды грамотностей)

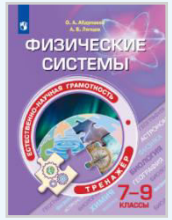

Функциональная грамотность. Тренажер
Сборники задач для 5-9 классов для отработки навыков решения задач

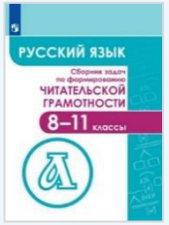

Задачник
Многофункциональные сборники задач

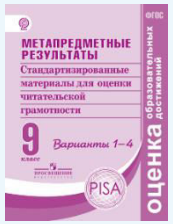

ФГОС. Оценка образовательных достижений
Оценка читательской грамотности

УЗНАТЬ БОЛЬШЕ И КУПИТЬ

© АО «Издательство «Просвещение», 2021

УМК ПО ФИЗИКЕ ДЛЯ 10-11 КЛАССОВ. УЧЕБНИКИ В ФПУ

Базовый и базовый/углубленный уровни

Базовый уровень

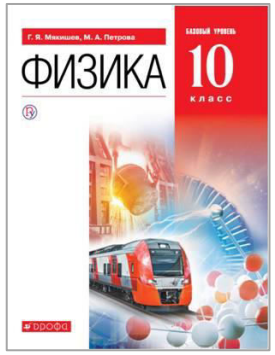

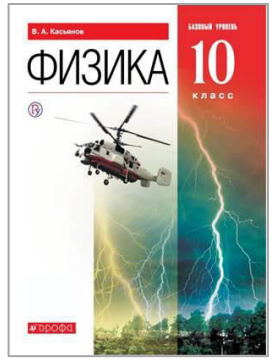

УМК Мякишева Г.Я., Петровой М.А. и др.

1.1.3.5.1.8.1
1.1.3.5.1.8.2

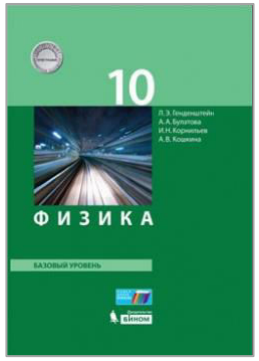

УМК Касьянова В.А.

1.1.3.5.1.6.1
1.1.3.5.1.6.2

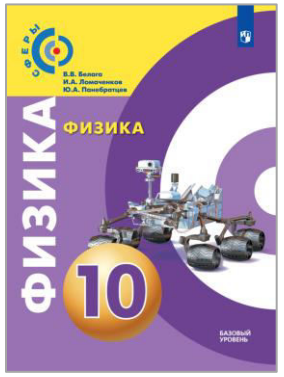

УМК Генденштейна Л.Э.

1.1.3.5.1.2.1
1.1.3.5.1.2.2

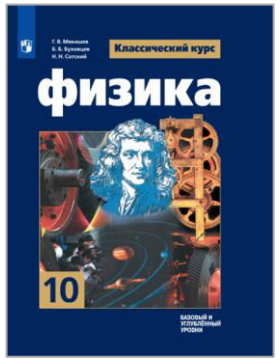

УМК «Сферы» Белага В.В.

1.1.3.5.1.1.1
1.1.3.5.1.1.2

Базовый/ углубленный уровень

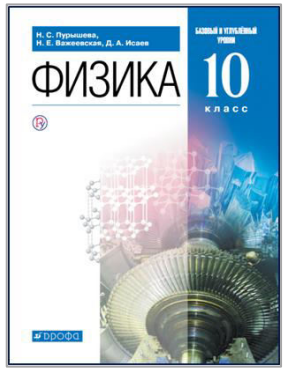

УМК «Классический курс» Мякишева Г.Я., Буховцева Б.Б. и др.

1.1.3.5.1.7.1
1.1.3.5.1.7.2

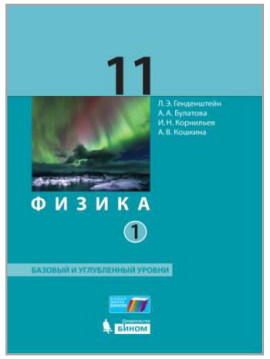

УМК Пурышевой Н.С., Важеевской Н.Е.

1.1.3.5.1.9.1
1.1.3.5.1.9.2

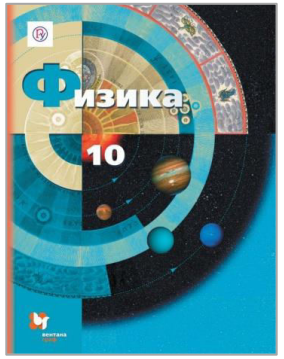

УМК Генденштейна Л.Э.

1.1.3.5.1.3.1
1.1.3.5.1.3.2

УМК Грачева А.В., Погожева В.А.

1.1.3.5.1.5.1
1.1.3.5.1.5.2

https://fpu.edu.ru/

© АО «Издательство «Просвещение», 2021

Линия УМК «Классический курс» Б.Б. Буховцева и Г.Я.Мякишева
Базовый и углубленный уровень

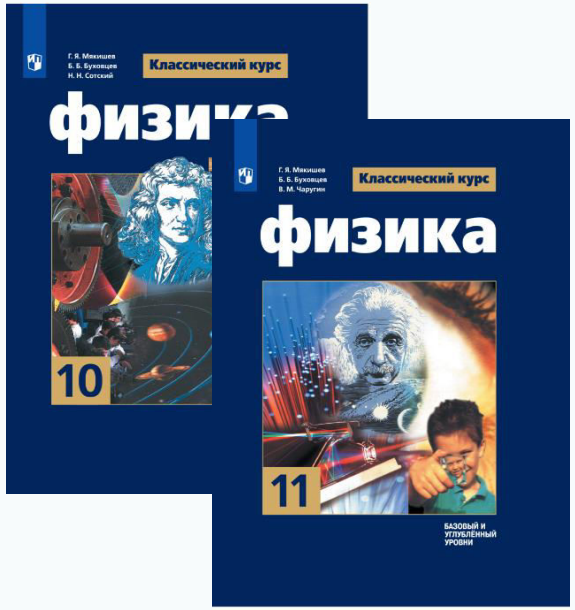

- ✓ Классический курс физики
- ✓ Подходит для базового и углубленного изучения физики
- ✓ Соблюдается преемственность между разделами физики
- ✓ Использование современных научных тенденций при изложении материала
- ✓ Преемственность с классическими линиями в средней школе: И.М. Перышкина, А.И. Иванова и др./ С.В. Громова, Н.А. Родиной

№ ФПУ: 1.1.3.5.1.7.1
1.1.3.5.1.7.2

СОСТАВ УМК:

- Учебник, ЭФУ
- Рабочие программы и методические рекомендации (на сайте prosv.ru)
- Тетрадь для лабораторных работ
- Самостоятельные и контрольные работы
- Сборник задач

© АО «Издательство «Просвещение», 2021

Уровень изучения

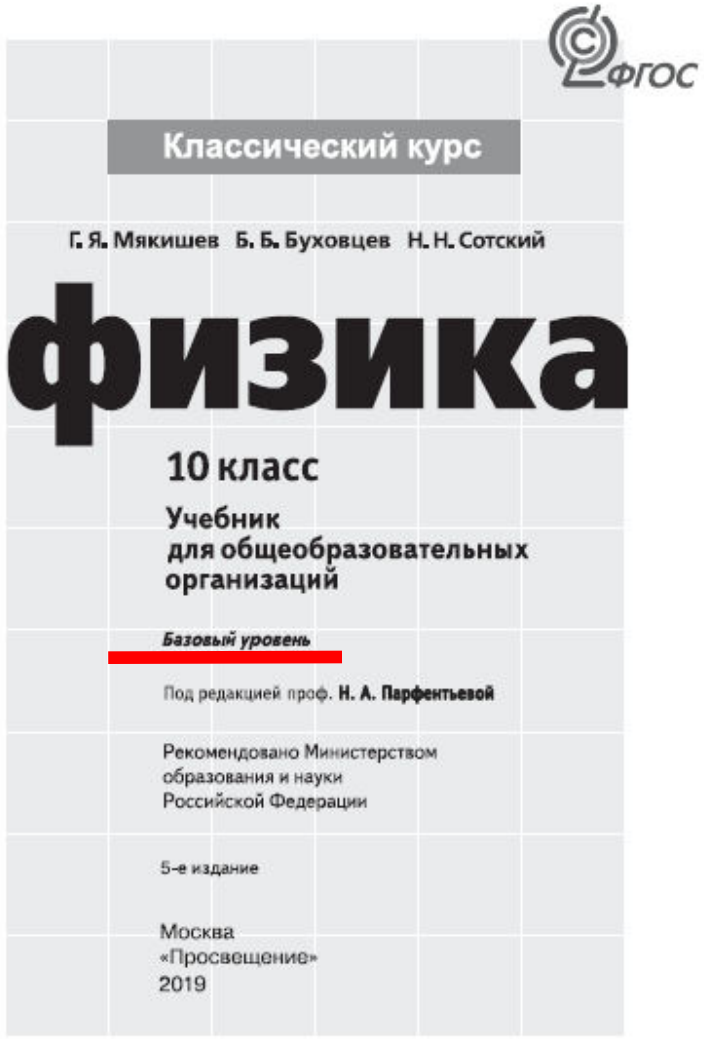

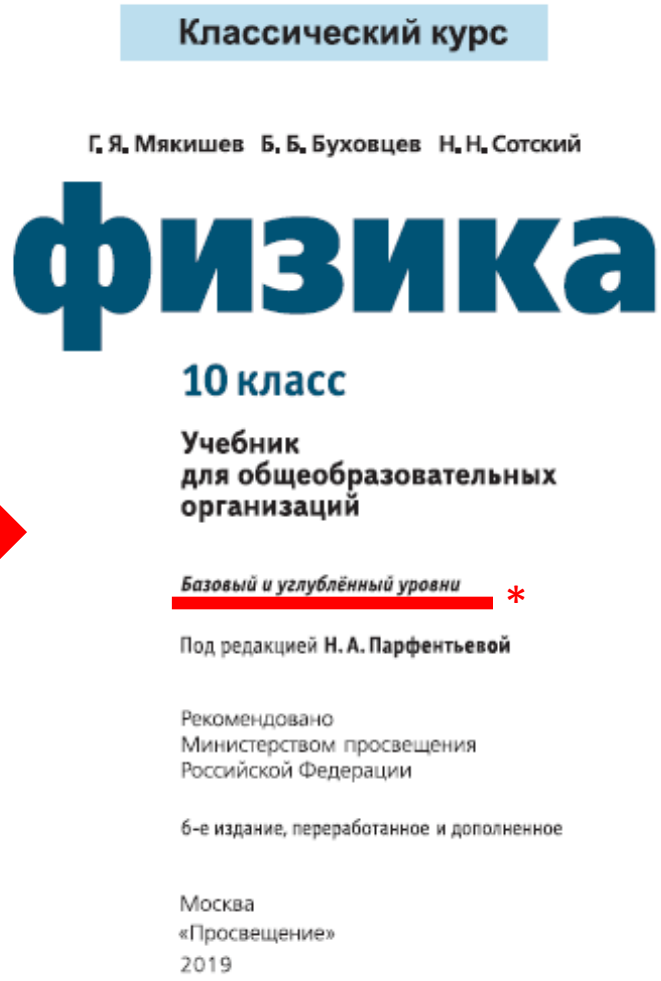

*изменение уровня изучения предмета отражено в ФПУ № 345 от 28.12.2018 и дальнейших редакциях

© АО «Издательство «Просвещение», 2021

Линия УМК Г.Я. Мякишева, М.А. Петровой
Базовый уровень

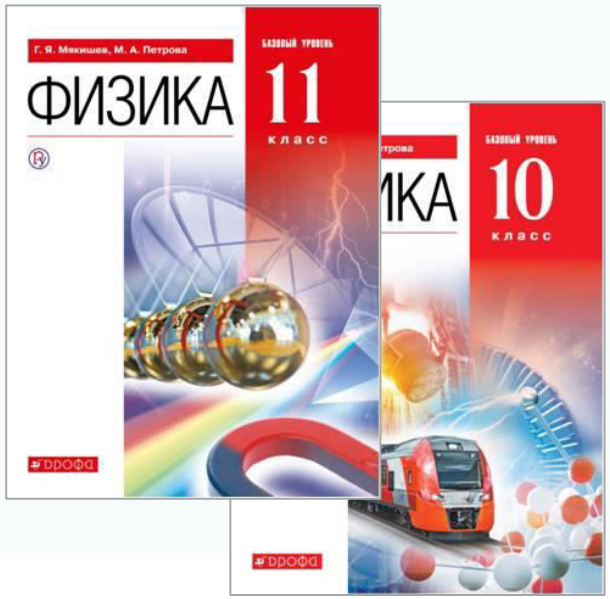

- ✓ Удобен для универсального профиля
- ✓ Рассчитан на 2 и на 3 часа в неделю
- ✓ Оптимизирован для подготовки к ЕГЭ на базовом уровне обучения
- ✓ Современное цветное оформление
- ✓ Преемственность с УМК «Физика» 7-9 класс И.М. Перышкина, А.И. Иванова

№ ФПУ: 1.1.3.5.1.8.1
1.1.3.5.1.8.2

СОСТАВ УМК:

- Учебник, ЭФУ
- Рабочая программа и методические пособия (на сайте rosuchebnik.ru)
- Сборник задач

© АО «Издательство «Просвещение», 2021

Линия УМК Л.Э. Генденштейна
Базовый уровень

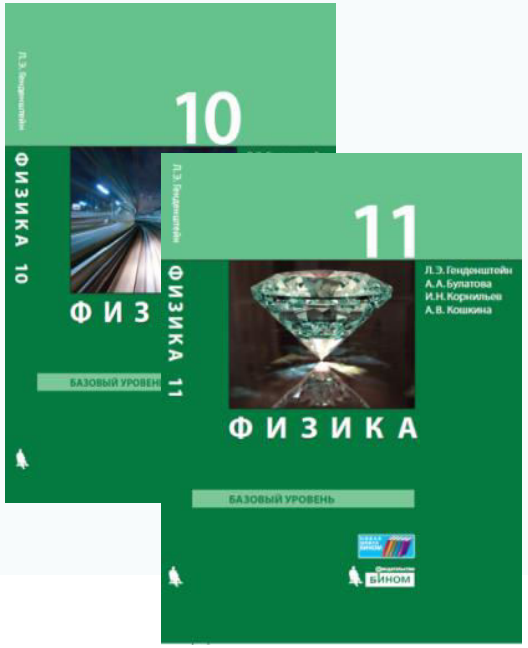

- ✓ Современный курс физики
- ✓ При изложении материала использован метод ключевых ситуаций
- ✓ Учебный материал ориентирован на самостоятельную экспериментальную деятельность учащихся
- ✓ Представлены задания на межпредметную связь, проектную и исследовательскую деятельность
- ✓ Преемственность с УМК «Физика 7-9» тех же авторов

В ФПУ: 1.1.3.5.1.2.1
1.1.3.5.1.2.2

СОСТАВ УМК:

- Учебник, ЭФУ
- Рабочая программа и методические рекомендации (на сайте lbz.ru)
- Методическое пособие с указаниями к решению некоторых олимпиадных задач
- Самостоятельные и контрольные работы
- Тетрадь лабораторных работ

© АО «Издательство «Просвещение», 2021

Линия УМК В.А. Касьянова
Базовый уровень

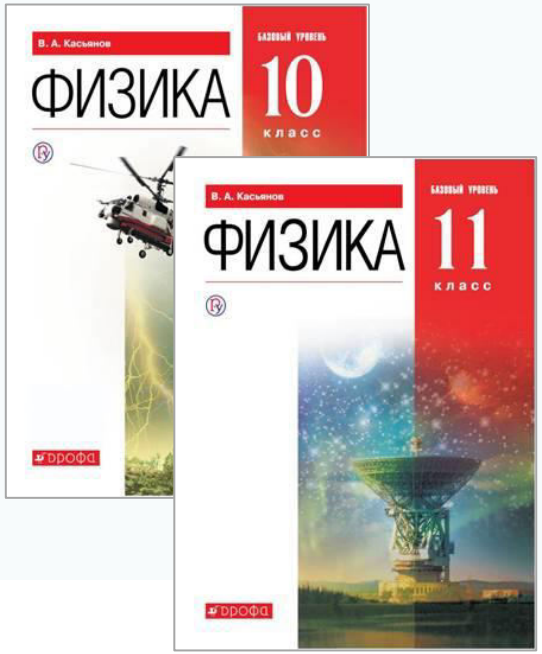

- ✓ Удобен для универсального профиля
- ✓ Доступная форма подачи материала, применение наглядных аналогий
- ✓ Классический курс
- ✓ Синхронизирован с УМК «Физика. Углубленный уровень» 10-11 класс того же автора
- ✓ Преемственность с УМК «Физика 7-9» И.М. Перышкина, А.И. Иванова

В ФПУ: 1.1.3.5.1.6.1
1.1.3.5.1.6.2

СОСТАВ УМК:

- Учебник, ЭФУ
- Рабочая программа и методические пособия (на сайте rosuchebnik.ru)
- Рабочие тетради
- Дидактические материалы

© АО «Издательство «Просвещение», 2021

Линия УМК «Сферы» В. В. Белага, Ю. А. Панебратцев, И. А. Ломаченков

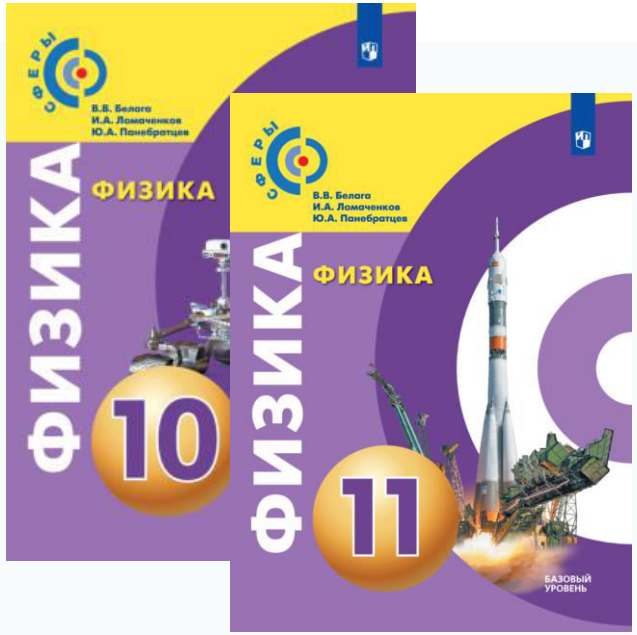

Базовый уровень

- ✓ Ёмкость без потери содержания: разворот учебника – параграф
- ✓ Яркость и красочность оформления
- ✓ Сделан упор на практическое применение физики
- ✓ Задачник и практикум с лабораторными работами в самом учебнике
- ✓ Преемственность с УМК «Сферы» 7-9 класс

№ ФПУ: 1.1.3.5.1.1.1
1.1.3.5.1.1.2

СОСТАВ УМК:

- Учебник, ЭФУ
- Рабочие программы, методические рекомендации (на сайте prosv.ru)
- Поурочные разработки
- Задачник

© АО «Издательство «Просвещение», 2021

Линия УМК Н.С. Пурышевой и др.

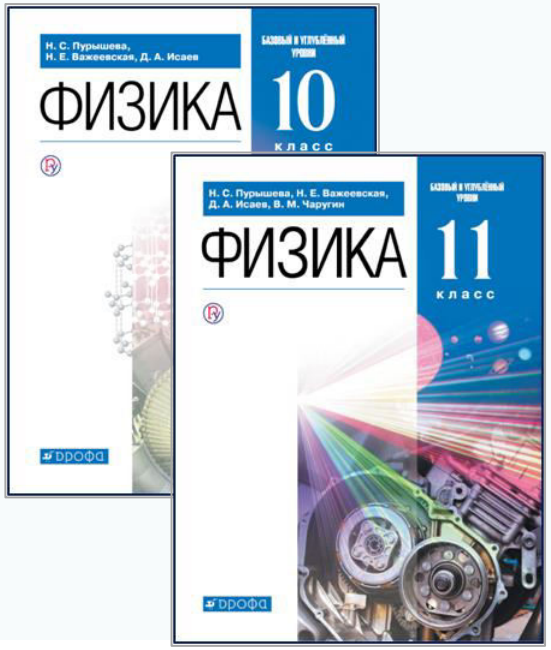

Базовый и углубленный уровень

- ✓ Удобен для универсального и технологического профилей
- ✓ Подходит для гуманитарного, естественнонаучного и социально-экономического профилей
- ✓ Доступная форма подачи материала
- ✓ Систематизация знаний
- ✓ Развитие методологических навыков
- ✓ Преемственность с УМК «Физика» 7-9 класс тех же авторов

№ ФПУ: 1.1.3.5.1.9.1
1.1.3.5.1.9.2

СОСТАВ УМК:

- Учебник, ЭФУ
- Рабочая программа и методические пособия (на сайте rosuchebnik.ru)
- Рабочая тетрадь

© АО «Издательство «Просвещение», 2021

Линия УМК А.В. Грачева

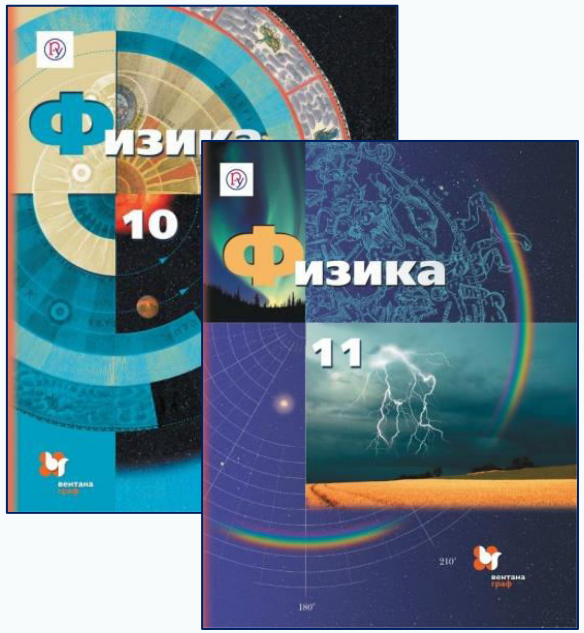

Базовый и углубленный уровень

- ✓ В авторский коллектив входят преподаватели и учёные МГУ им. М. В. Ломоносова
- ✓ Алгоритмический подход к решению задач
- ✓ Формирование умения решать задачи всех уровней сложности
- ✓ Разъяснение трудных вопросов физической теории
- ✓ Удобен для универсального и технологического профилей
- ✓ Преемственность с УМК «Физика» 7-9 класс тех же авторов

№ ФПУ: 1.1.3.5.1.5.1
1.1.3.5.1.5.2

СОСТАВ УМК:

- Учебник, ЭФУ
- Рабочая программа и методические пособия (на сайте rosuchebnik.ru)
- Рабочие тетради
- Тетради для лабораторных работ

© АО «Издательство «Просвещение», 2021

КАКИЕ УМК НАХОДЯТСЯ В ФПУ?

Среднее общее образование. Углубленный уровень

Углубленный уровень

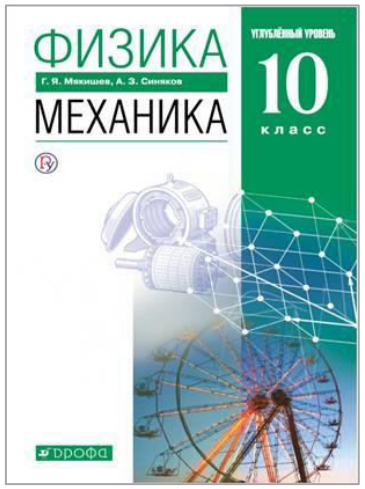

УМК Мякишев Г.Я., Синяков А.З.

1.1.3.5.1.12.1
1.1.3.5.1.12.5

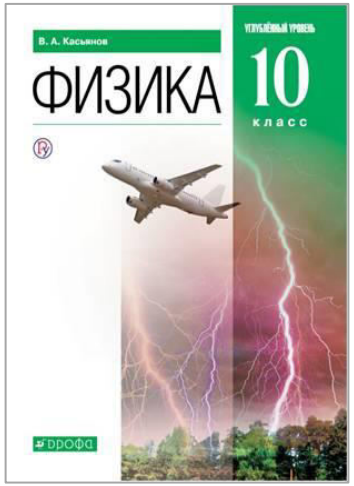

УМК Буховцев Б.Б., Сотский Н.Н.

1.1.3.5.1.11.1
1.1.3.5.1.11.2

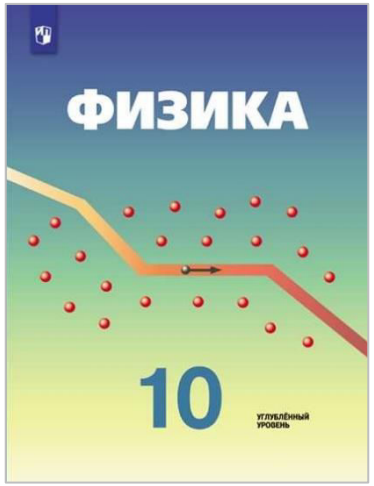

УМК под ред. Пинского А.А., Кабардина О.Ф.

1.1.3.5.1.10.1
1.1.3.5.1.10.2

https://fpu.edu.ru/

© АО «Издательство «Просвещение», 2021

Линия УМК Г.Я. Мякишева, А.З. Синякова

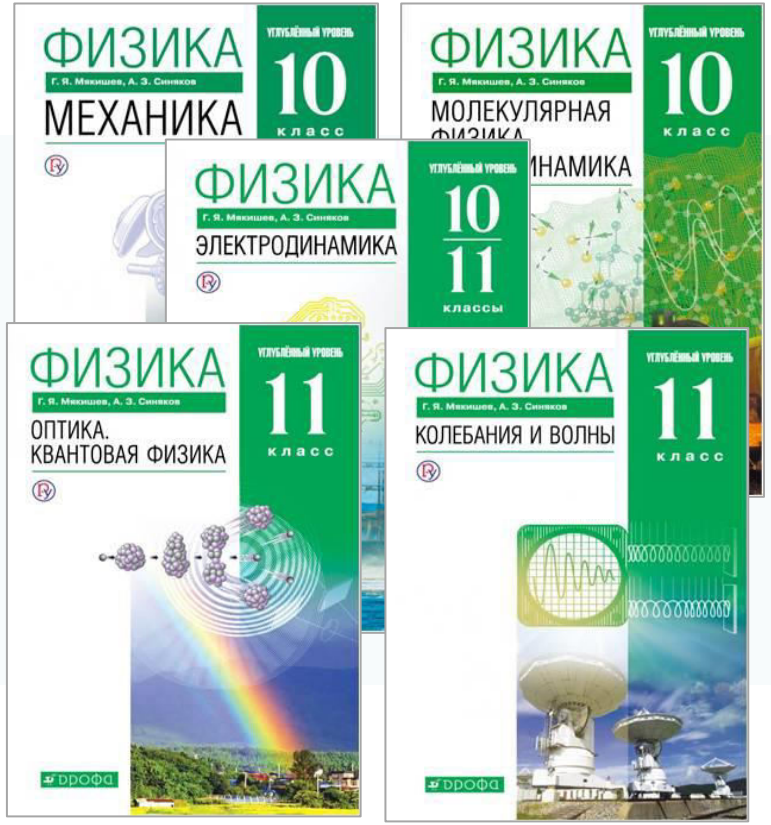

Углубленный уровень

- ✓ Удобен для технологического профиля
- ✓ Классический курс
- ✓ Наиболее полный школьный курс физики
- ✓ Рассчитан на 5 или более часов в неделю
- ✓ Преемственность с УМК «Физика 7-9» И.М. Перышкина, А.И. Иванова

№ ФПУ:
1.1.3.5.1.12.1-
1.1.3.5.1.12.5

СОСТАВ УМК:

- Учебник, ЭФУ
- Рабочая программа и методические пособия (на сайте rosuchebnik.ru)
- Лабораторный практикум

© АО «Издательство «Просвещение», 2021

Линия УМК Л.Э. Генденштейна

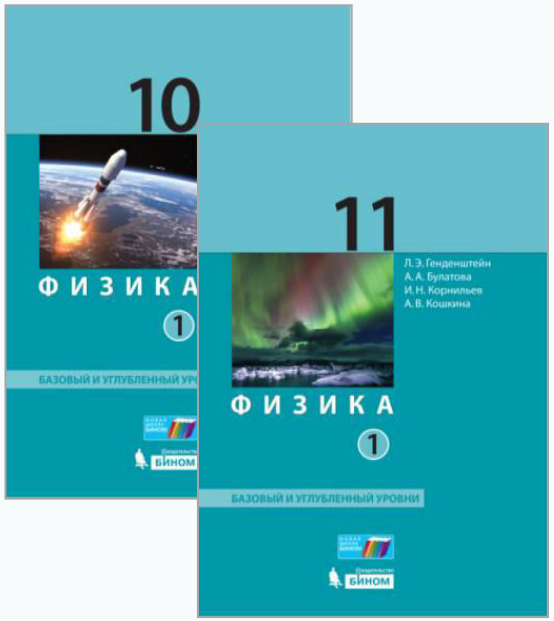

Базовый и углубленный уровень

- ✓ Современный курс физики
- ✓ При изложении материала использован метод ключевых ситуаций
- ✓ Ориентирован на самостоятельную экспериментальную деятельность учащихся
- ✓ Представлены задания на межпредметную связь, проектную и исследовательскую деятельность
- ✓ Преемственность с УМК «Физика 7-9» тех же авторов

№ ФПУ: 1.1.3.5.1.3.1
1.1.3.5.1.3.2

СОСТАВ УМК:

- Учебник, ЭФУ
- Рабочая программа, поурочные методические рекомендации (на сайте lbz.ru)
- Методическое пособие с указаниями к решению некоторых олимпиадных задач
- Самостоятельные и контрольные работы
- Тетрадь для лабораторных работ

© АО «Издательство «Просвещение», 2021

Линия УМК В.А. Касьянова

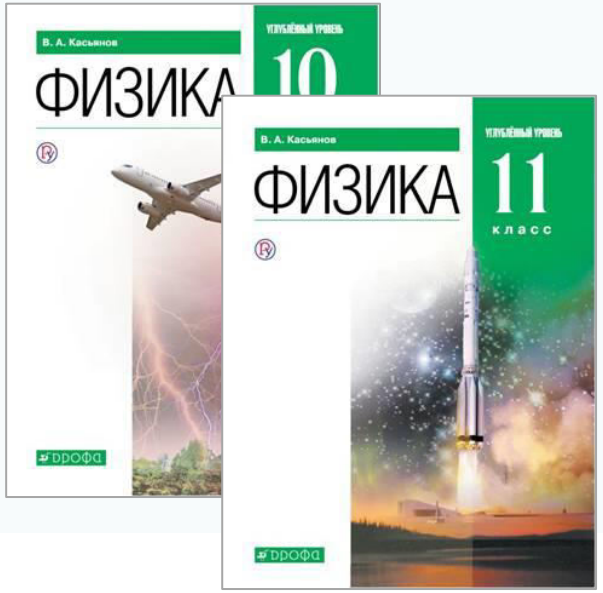

Углубленный уровень

- ✓ Удобен для технологического профиля
- ✓ Хорошо подходит для подготовки к ЕГЭ на высокие баллы
- ✓ Классический курс
- ✓ Синхронизирован с УМК «Физика. Базовый уровень» 10-11 класс того же автора
- ✓ Преемственность с УМК «Физика 7-9» И.М. Перышкина, А.И. Иванова

№ ФПУ: 1.1.3.5.1.11.1
1.1.3.5.1.11.2

СОСТАВ УМК:

- Учебник
- Рабочая программа и методические пособия (на сайте rosuchebnik.ru)
- Дидактические материалы
- Контрольные работы
- Лабораторный практикум
- Тетрадь для лабораторных работ

© АО «Издательство «Просвещение», 2021

Линия УМК под. редакцией А.А. Пинского

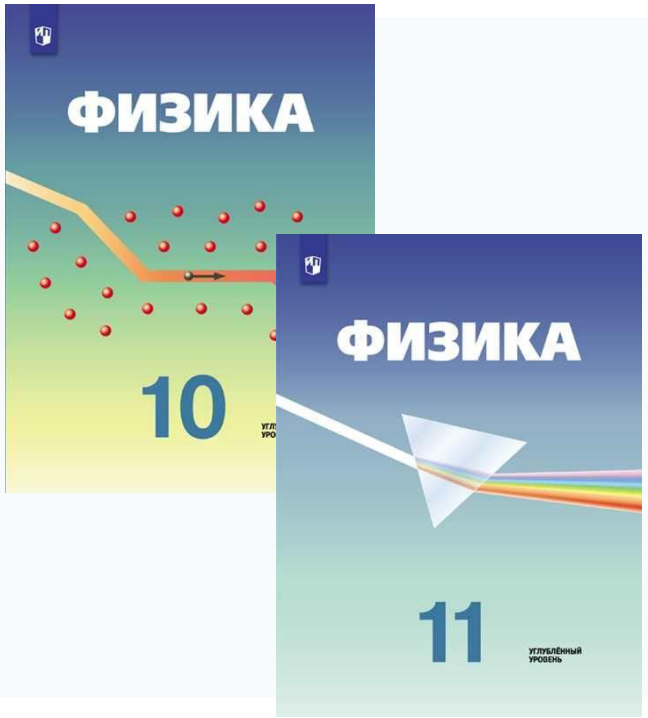

Углубленный уровень

- ✓ Использован проблемный подход
- ✓ Материал ориентирован на экспериментальную деятельность учащихся
- ✓ Система подготовки к ЕГЭ находится в учебнике
- ✓ Преемственность с УМК «Архимед» 7-9 класс

№ ФПУ: 1.1.3.5.1.10.1
1.1.3.5.1.10.2

СОСТАВ УМК:

- Учебник
- Рабочие программы и поурочные методические разработки (на сайте prosv.ru)

© АО «Издательство «Просвещение», 2021

Универсальные учебные пособия для старшей школы
Задачники

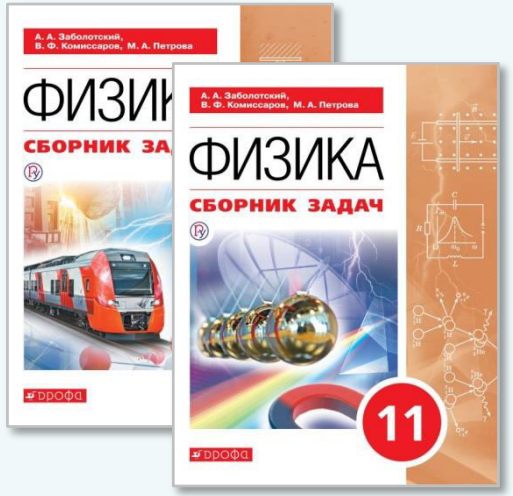

А.А. Заболотский
В.Ф. Комиссаров и др.

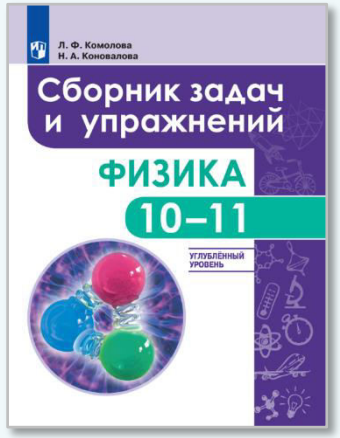

Л.Ф. Комолова
Н.А. Коновалова

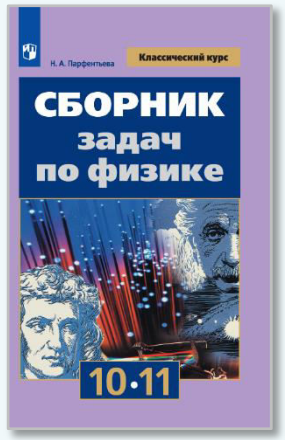

Н.А. Парфентьева

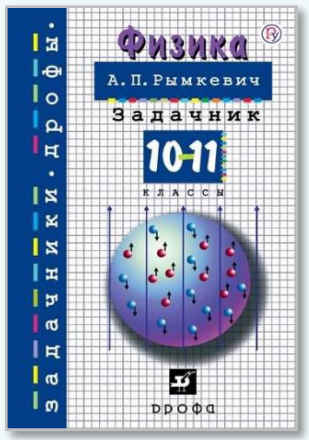

А.П. Рымкевич

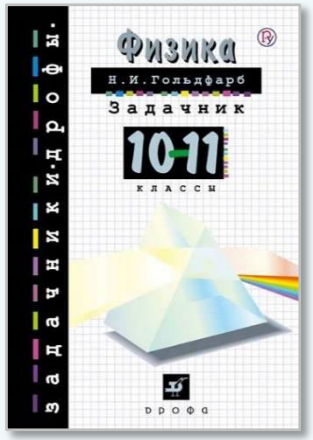

Н.И. Гольдфарб

Купить

© АО «Издательство «Просвещение», 2021

Серия «ПРОФИЛЬНАЯ ШКОЛА» для 10-11 классов
ГОТОВОЕ РЕШЕНИЕ – ЭКОНОМИЯ ВРЕМЕНИ УЧИТЕЛЯ

Пособия разработаны научными сотрудниками вузов совместно с учителями-практиками, имеющими опыт работы в профильных классах

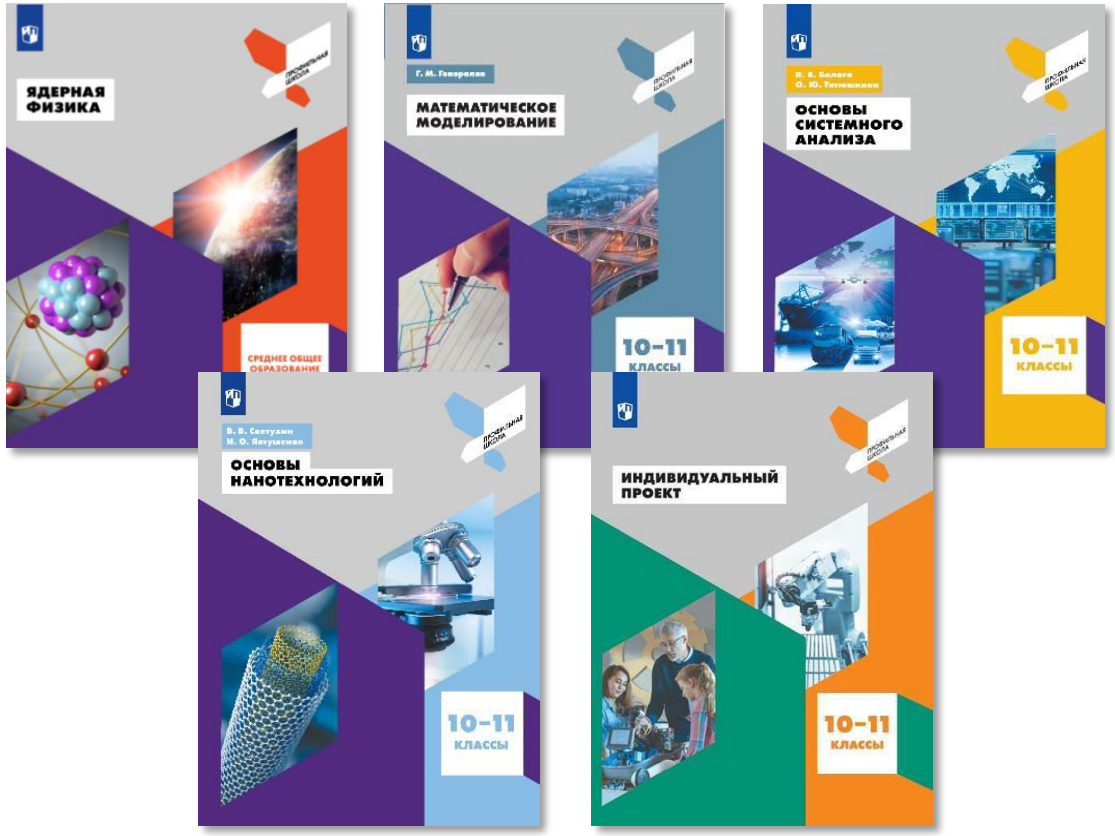

- Обеспечат осознанное вовлечение обучающихся в изучение профильных учебных предметов
- Познакомят старшеклассников со спецификой видов деятельности, которые будут для них ведущими с точки зрения профессиональной перспективы
- Помогут в построении индивидуальной образовательной траектории, сориентировать учащихся в вопросах выбора будущей профессии

Купить:

© АО «Издательство «Просвещение», 2021

Просвещение. Поддержка

https://uchitel.club/

Единый ресурс учебно-методических материалов по образованию для учителей, родителей и школьников:

- Постоянно пополняемая подборка контента для организации обучения
- Видеоуроки и разбор домашних заданий для школьников
- Доступная высококвалифицированная поддержка для любого педагога независимо от региона
- И многое другое

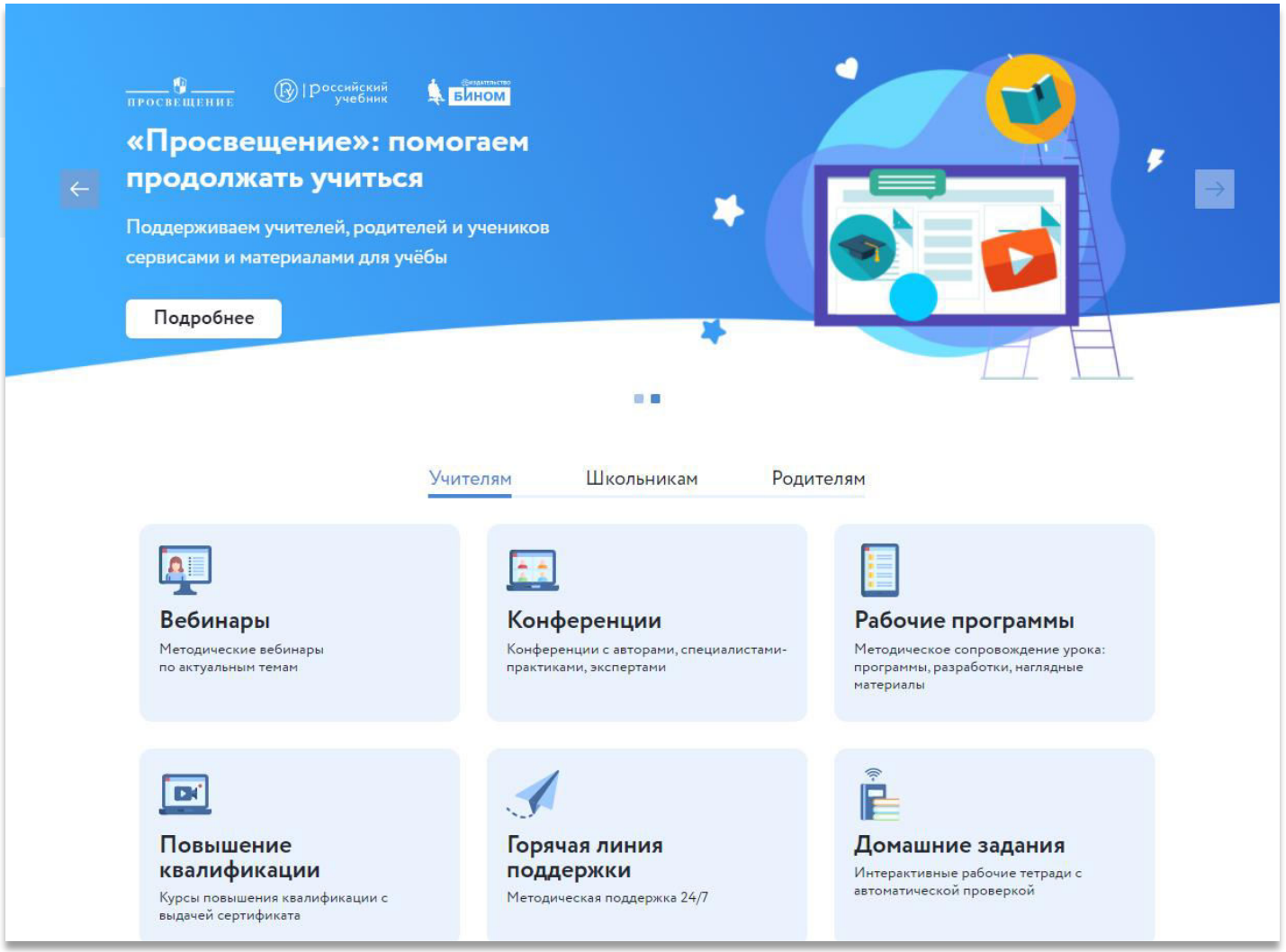

Где купить?

Оптовые закупки за средства школы:

отдел по работе с государственными заказами:
руководитель Трофимова Галина Владимировна (только оптовые закупки пособий)
тел.: +7 (495) 789-30-40, доб. 41-44
e-mail: GTrofimova@prosv.ru

В розницу:

в интернет-магазине **shop.prosv.ru**

Отдел методической поддержки педагогов и ОО:

Ведущий методист по физике
Литвинов Олег Андреевич
Тел. 8-977-992-42-30, e-mail OLitvinov@prosv.ru
Методист по физике
Опаловский Владимир Александрович
e-mail VOpalovskiy@prosv.ru

© АО «Издательство «Просвещение», 2021